Vorbereitung auf die Gymiprüfung 2021 im Kanton Zürich

Mathematik

Primarschule – Teil 2

Aufgabenheft

Logos | Lehrerteam

Kursaufbau

In den Kurs mitnehmen

Die SchülerInnen sollen für den Kurs neben dem Tablet und diesem Aufgabenheft auch ihr Konstruktionswerkzeug (Stifte, Geo-Dreieck und Zirkel) dabei haben.

Warum dieses Aufgabenheft?

Obwohl sich die meisten Lerninhalte auf dem Tablet in der edulo-App befinden, benötigen wir weiterhin Unterlagen aus Papier, damit die SchülerInnen bei den Geometrieaufgaben direkt in die Skizzen schreiben und Konstruktionsaufgaben lösen können. Deshalb ist das Aufgabenheft ein integraler Bestandteil des Gymivorbereitungskurses.

Kursthemen

Woche 07

Mathe: Masseinheiten (Länge, Gewicht, Hohlmasse, Geld, Zeit), Textaufgaben, Zahlenrätsel

Woche 08

Geometrie: Konstruktionen (Winkel, Geraden, Abstand), Körper, Würfelfiguren, Würfelnetze

Woche 09

Mathe: Textaufgaben zu Geschwindigkeit, Weg und Zeit

Geometrie: Funktionale Zusammenhänge, Diagramme, Mittelwert und Datenauswertung

Woche 10

Mathe: Proportionalität und umgekehrte Proportionalität

Geometrie: Koordinatensystem und Abbildungen

Woche 11

Mathe: Denksport, Gleichungen aufstellen

Geometrie: Fläche und Flächenmasse, Figuren verändern, Spiegelung und Drehung

 © 2020 – Logos Lehrerteam | www.Logos-Lehrerteam.ch

Woche 12

Mathe: Repetition der Grundfertigkeiten, Kopfrechnen, Masseinheiten, Proportionalität

Geometrie: Volumen und Raummasse

Prüfungsserie 1

Woche 13

Mathe: Repetition der folgenden Themen: Masseinheiten (inkl. Flächen- und Raummasse), Geschwindigkeit, Proportionalität, Brüche und Dezimalzahlen, Gleichungen aufstellen

Geometrie: Repetition der folgenden Themen: Begriffe, Quader und Netze, Liniendiagramm, Koordinatensystem, Fläche und Volumen, Figuren verändern

Kursaufbau

Eine Doppellektion besteht aus folgenden Kategorien:

A Einstieg
B Theorie
C Übungen
D Denksport
E Vertiefung
F Hausaufgaben
G Zusatzaufgaben

Obligatorisch für eine solide Vorbereitung auf die Aufnahmeprüfung sind nur die Kategorien B, C und D, die im Unterricht bearbeitet werden, und die Hausaufgaben (Kategorie F). A, E und G sind dagegen fakultativ und besonders für SchülerInnen gedacht, die etwas vertiefen und gerne mehr üben möchten. Sie dienen auch zur gezielten Repetition von Inhalten, die noch nicht gut verstanden wurden.

Lernkartei

Mit den Karten in der Lernkartei lernen die SchülerInnen wichtige Begriffe, Regeln und Formeln auswendig. Die Karten befinden sich in den Hausaufgaben (F) und werden in der Übung oben rechts angezeigt. Gleichzeitig werden sie beim Öffnen der Übung auch automatisch in die Lernkartei der SchülerInnen geladen. Diese funktioniert nach dem bewährten Leitner-Prinzip und setzt sich über die 19 Kurswochen fort: Jede Karte wird in immer grösseren Zeitabständen mindestens sechs Mal abgefragt, bis sie schliesslich im Fach «fertig gelernt» ist.
SchülerInnen, die erst im zweiten oder dritten Kursteil einsteigen, können die fehlenden Kursteile erwerben, wenn sie ihre Lernkartei vervollständigen wollen.

Woche 8

Grundfertigkeiten Messen und Konstruieren

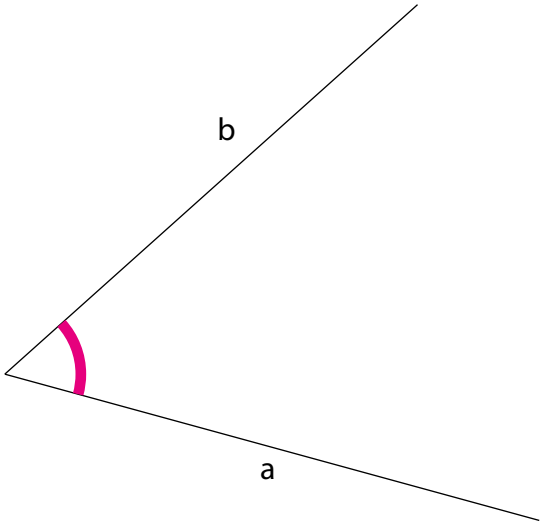

B1.2– Wie misst man einen Winkel?

 © 2020 – Logos Lehrerteam | www.Logos-Lehrerteam.ch

B1.3 – Wie trägt man einen Winkel ab?

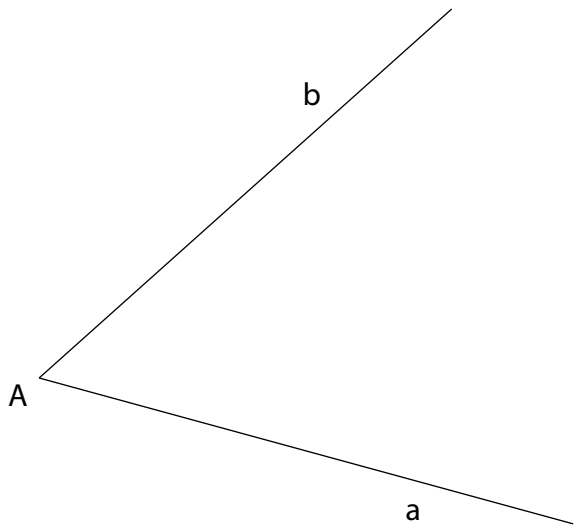

B1.4 – Wie kann man parallel verschieben? Wende beide Methoden an.

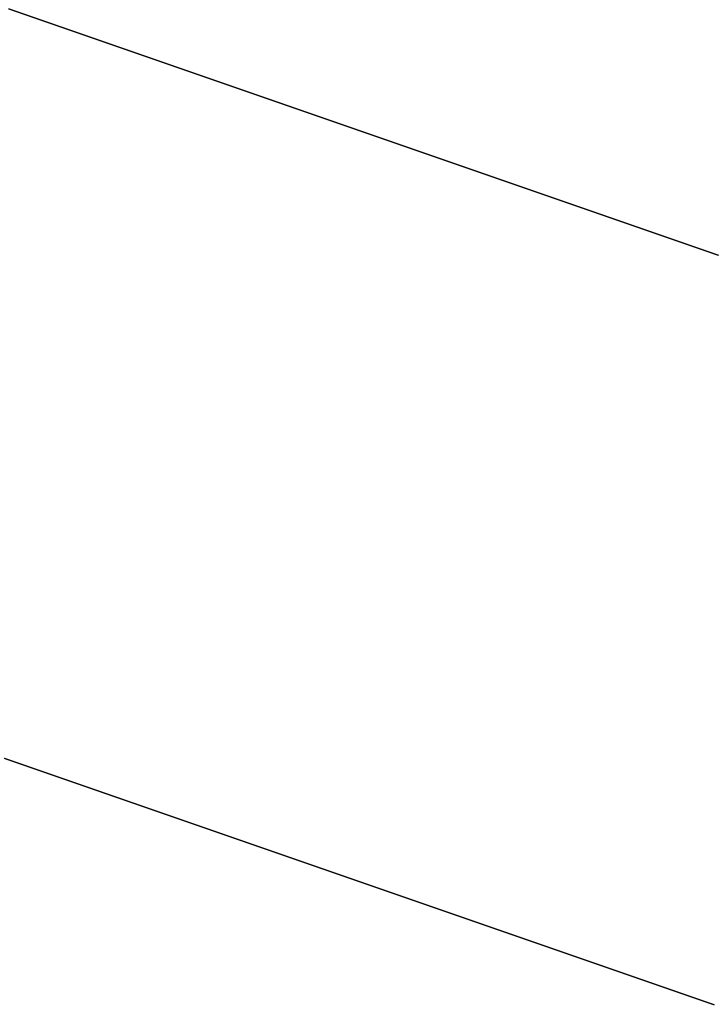

 © 2020 – Logos Lehrerteam | www.Logos-Lehrerteam.ch

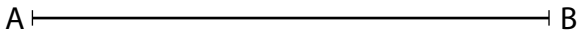

B1.5 – Wie konstruiert man eine Mittelsenkrechte?

B1.6 – Wie zeichnet man einen rechten Winkel (90°)?

B1.7 – Wie zeichnet man einen spitzen Winkel?

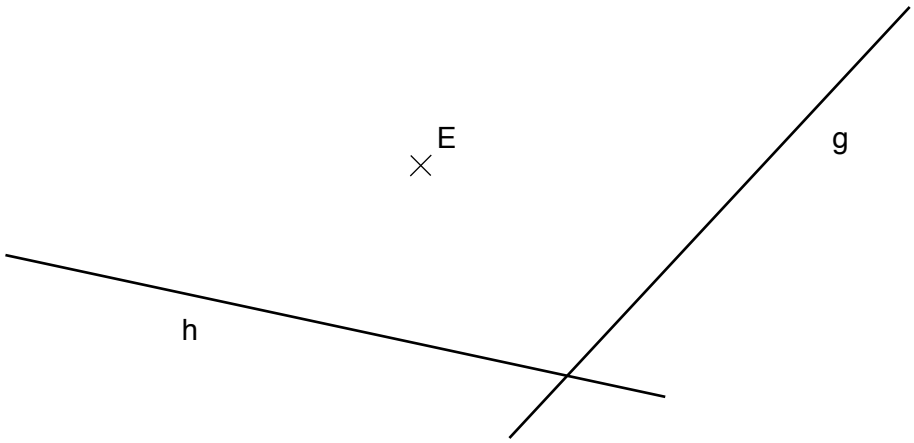

C1.1 – Bestimme den Abstand zwischen dem Punkt E und der Geraden g und der Geraden h.

 © 2020 – Logos Lehrerteam | www.Logos-Lehrerteam.ch

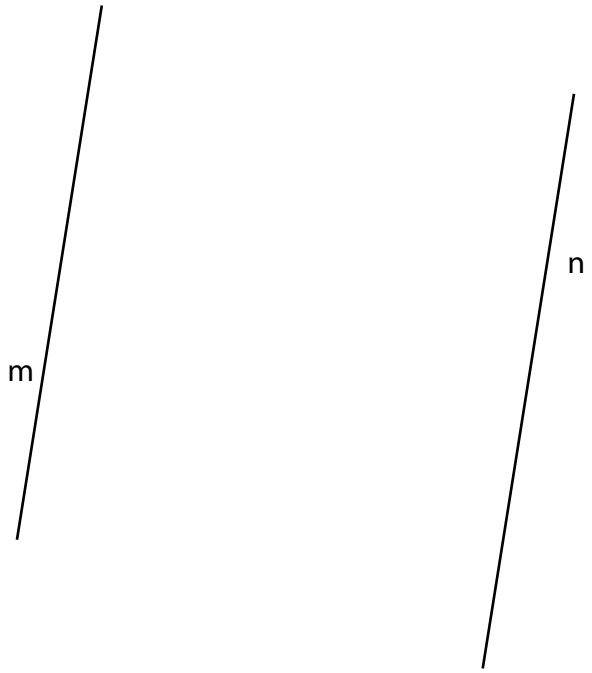

C1.2 – Bestimme den Abstand zwischen den Parallelen m und n.

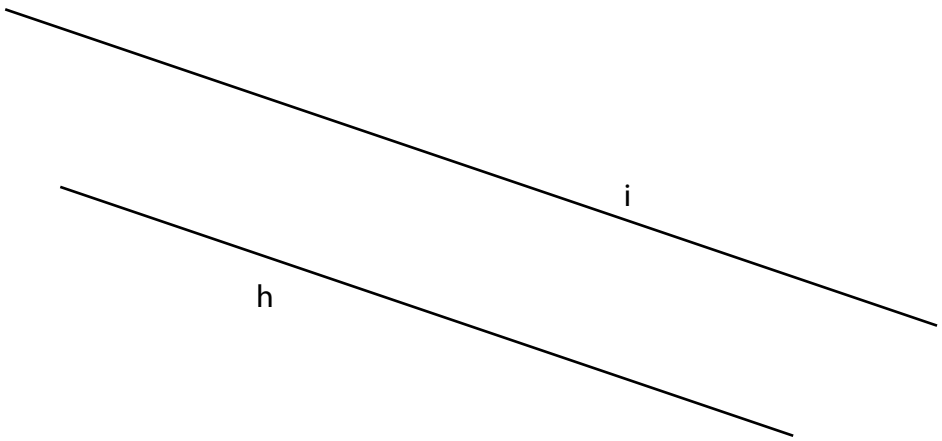

C1.3 – Zeichne eine parallele Gerade g zu der Geraden h mit dem Abstand 3.5 cm. Wie gross ist der Abstand zwischen den Geraden i und g?

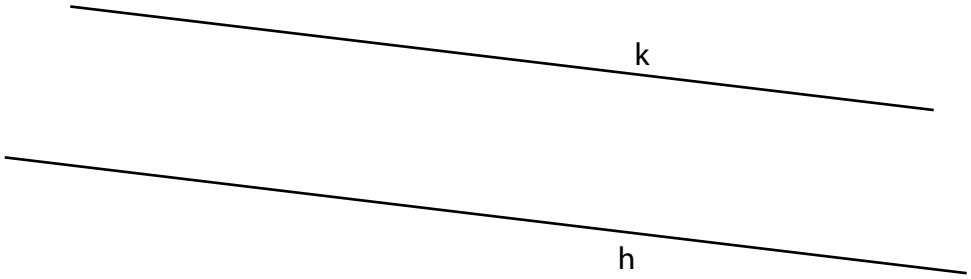

E1.1 – Zeichne zur Geraden k eine Parallele, deren Abstand von der Geraden k doppelt so gross ist wie der Abstand von der Geraden h.

 © 2020 – Logos Lehrerteam | www.Logos-Lehrerteam.ch

E1.2 – Bestimme den Abstand des Punktes C zur Geraden g.

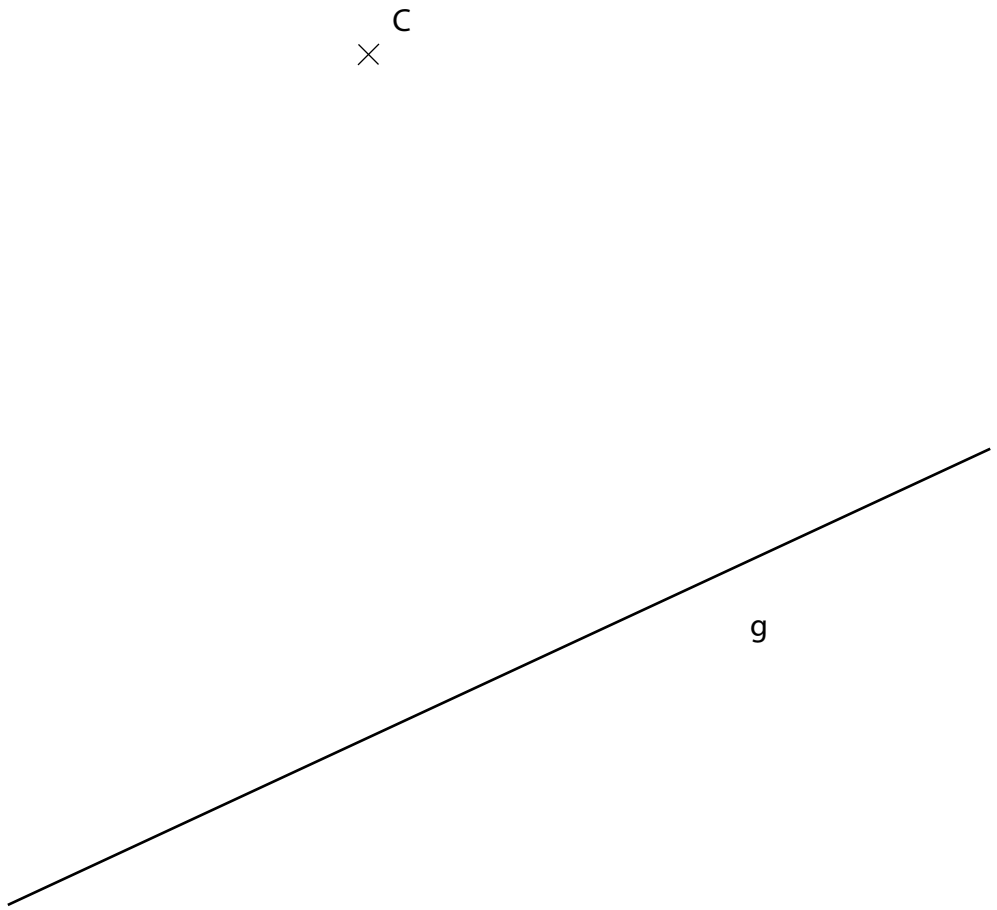

F1.1 – Bestimme den Punkt mit Abstand 3.5 cm zur Geraden g.

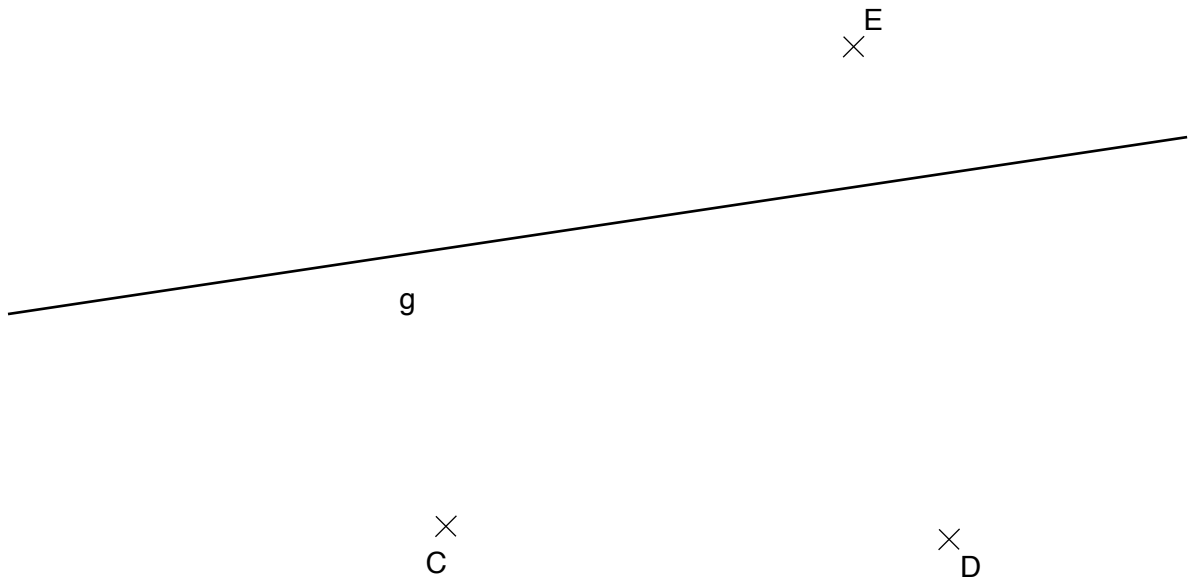

 © 2020 – Logos Lehrerteam | www.Logos-Lehrerteam.ch

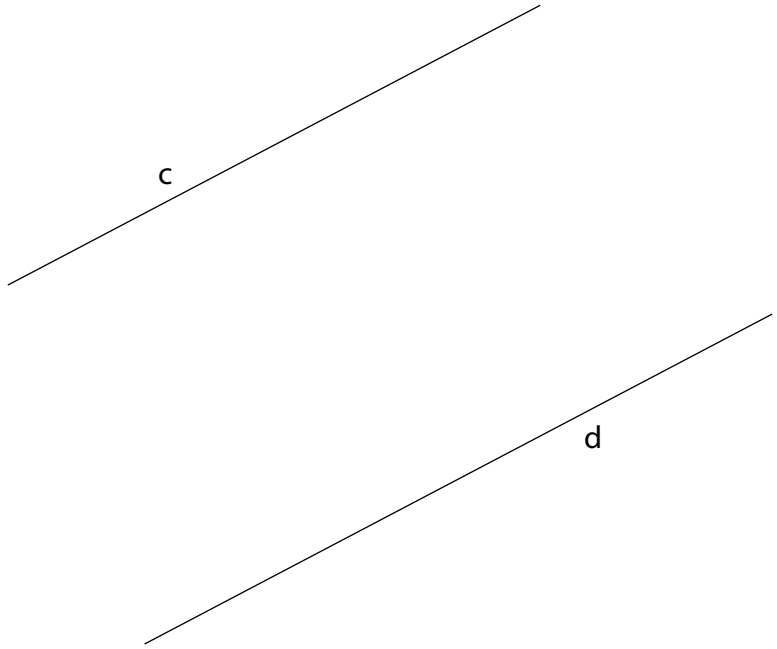

F1.2 – Bestimme den Abstand der Geraden d zur Geraden c.

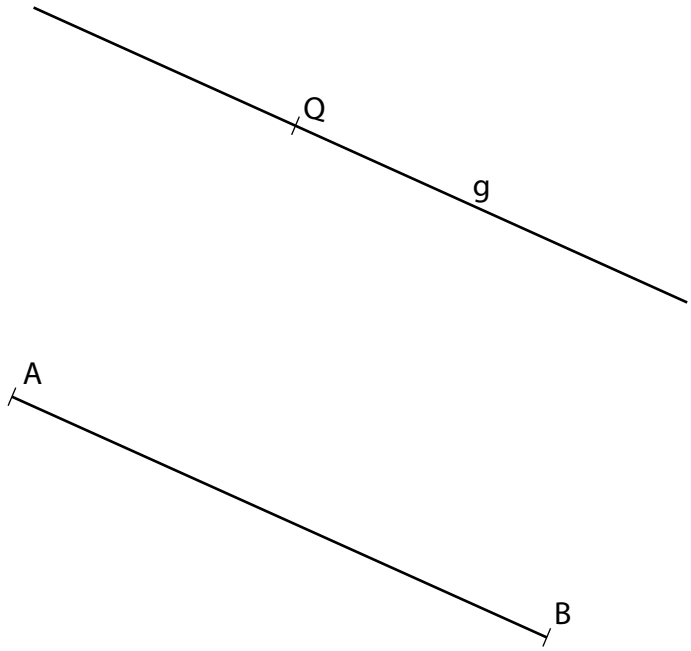

F1.3 – Der Punkt B hat den Abstand 4.6 cm von der Geraden g. Welchen Abstand hat der Punkt Q von der Strecke AB?

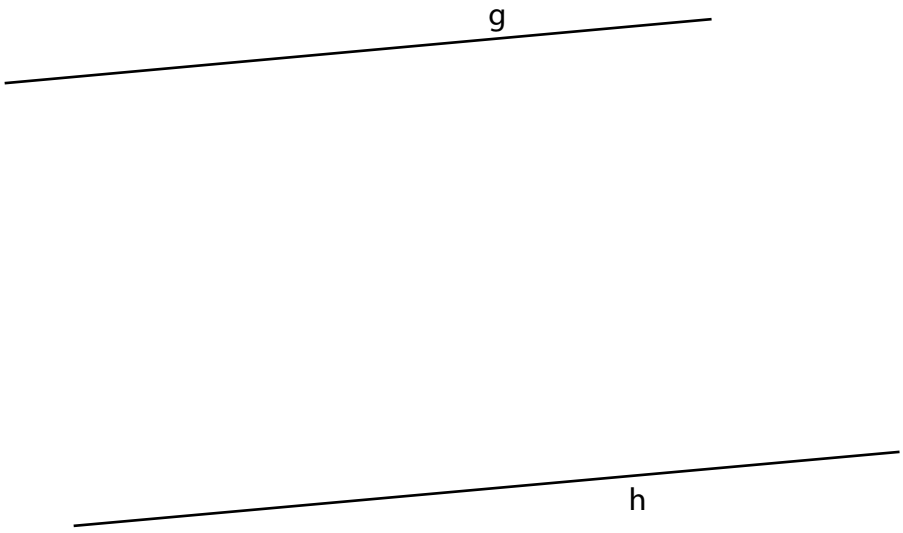

F1.4 – Zeichne eine Parallele zur Geraden g, die denselben Abstand von der Geraden g und h hat.

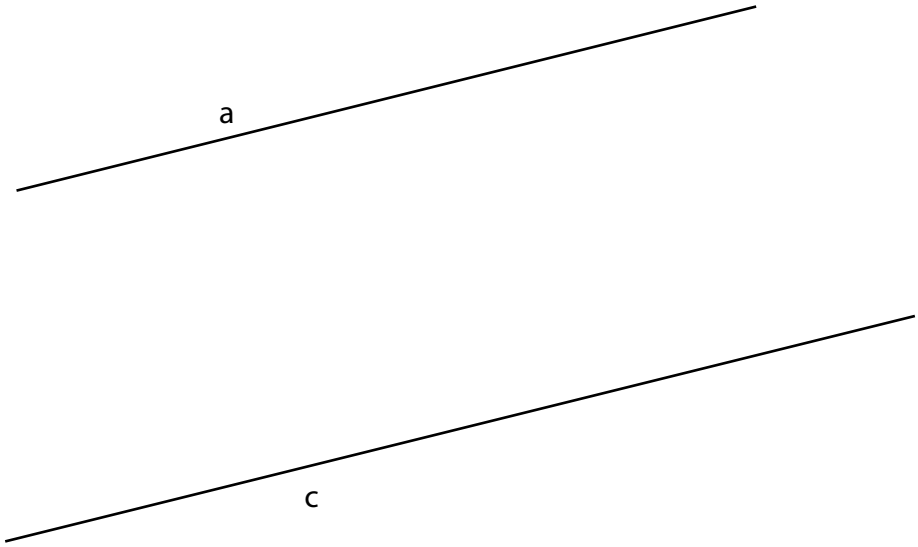

G1.1 – Zeichne einen Punkt K, der von der Geraden a denselben Abstand hat wie von der Geraden c.

 © 2020 – Logos Lehrerteam | www.Logos-Lehrerteam.ch

Bastelvorlage geometrische Körper

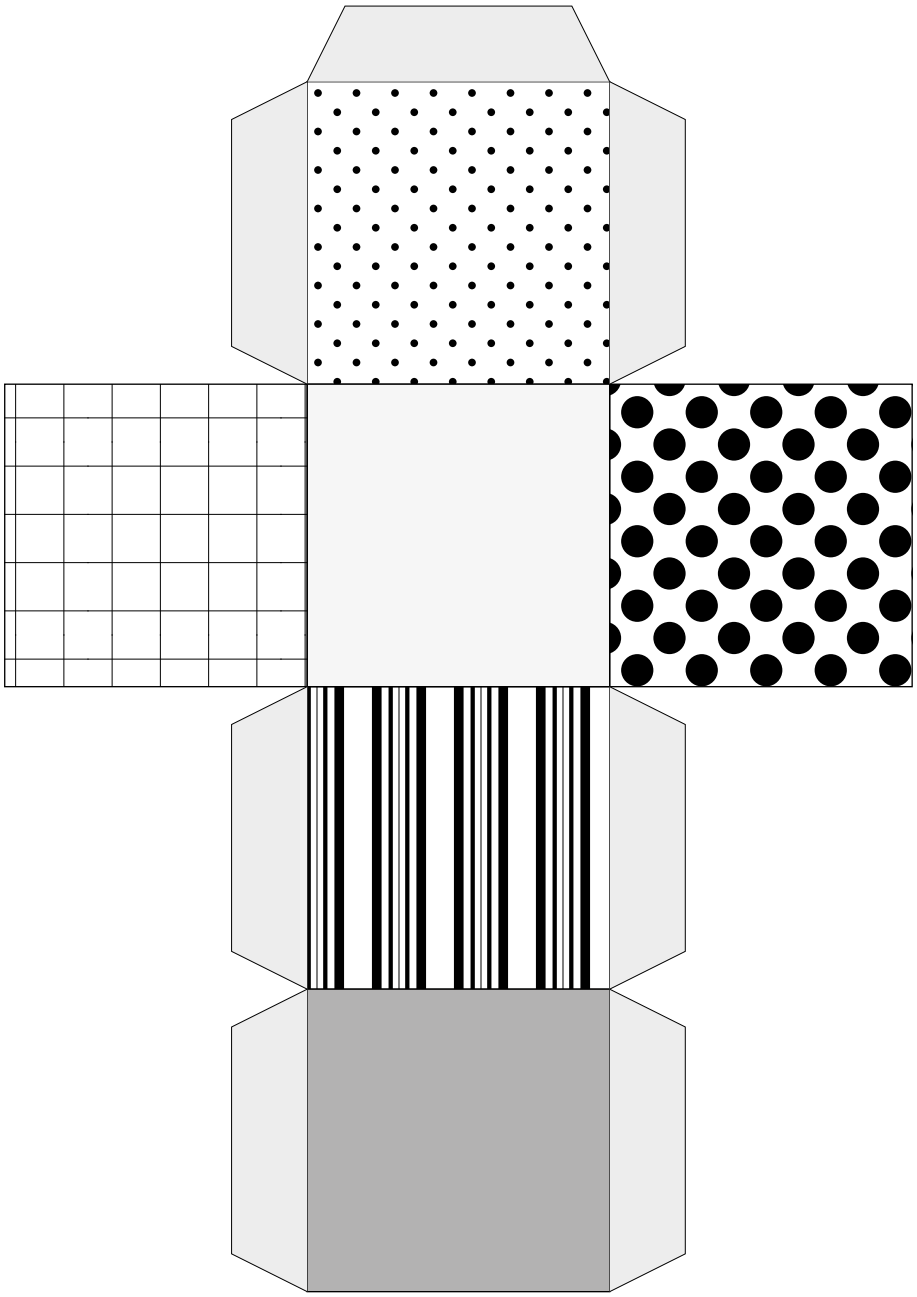

Hier findest du eine Bastelvorlagen für einen Würfel. Schneide das Würfelnetz aus, falte den Würfel und klebe ihn zusammen. Er kann dir helfen, wenn du Schwierigkeiten hast, dir gewisse Aufgaben vorzustellen.

 © 2020 – Logos Lehrerteam | www.Logos-Lehrerteam.ch

Gemischte Aufgaben

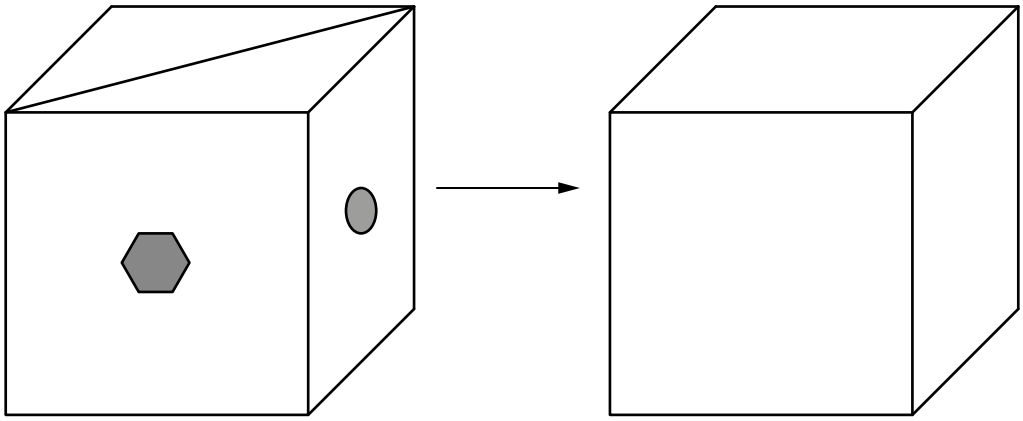

C2.1 – Der unten stehende Würfel soll einmal nach rechts gekippt werden. Zeichne die sichtbaren Zeichen auf dem rechten Würfel ein.

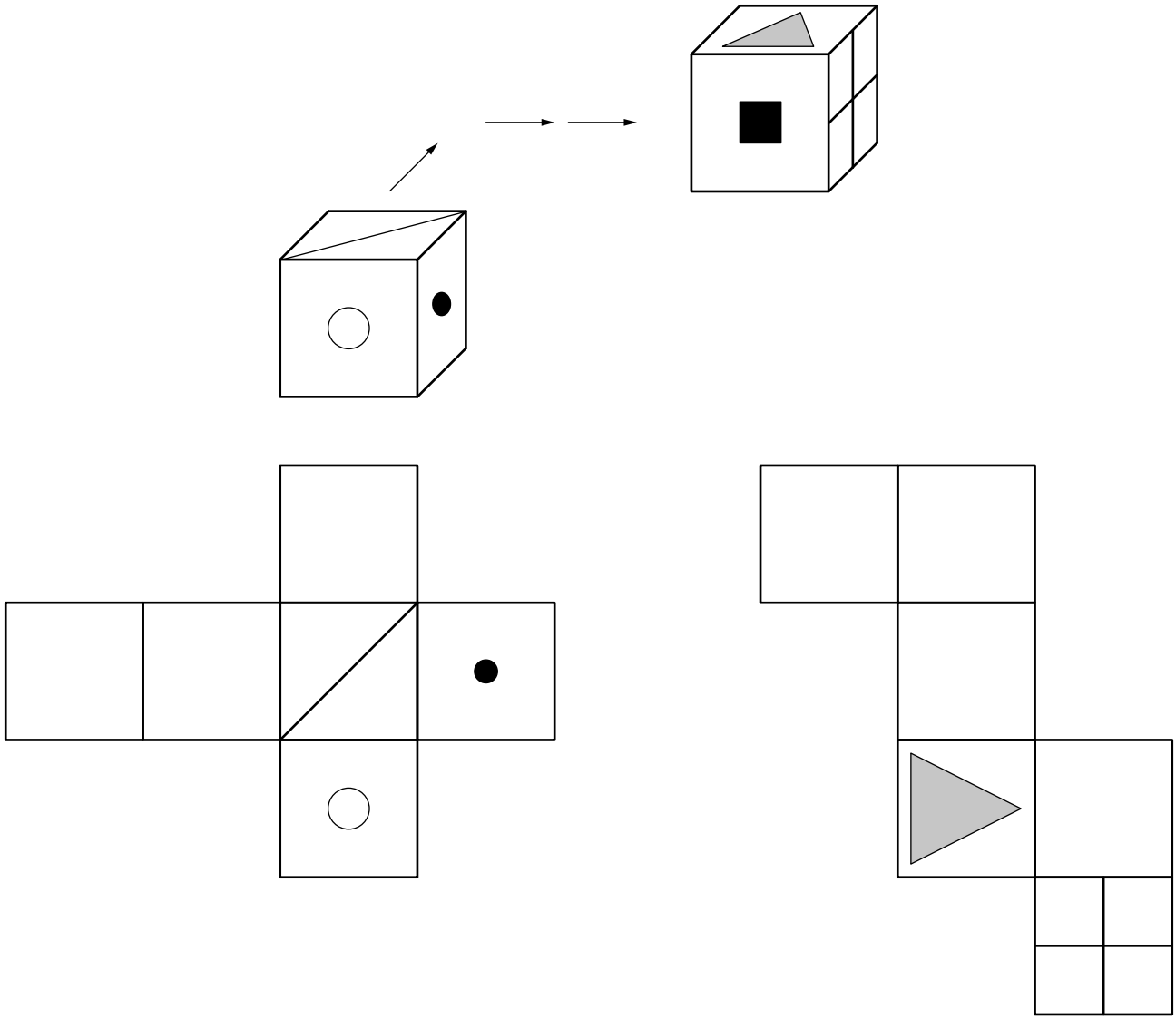

C2.2 – Der unten abgebildete Würfel wird einmal nach hinten und zweimal nach rechts gekippt. In den Würfelnetzen fehlen noch einige Symbole. Zeichne diese ein.

 © 2020 – Logos Lehrerteam | www.Logos-Lehrerteam.ch

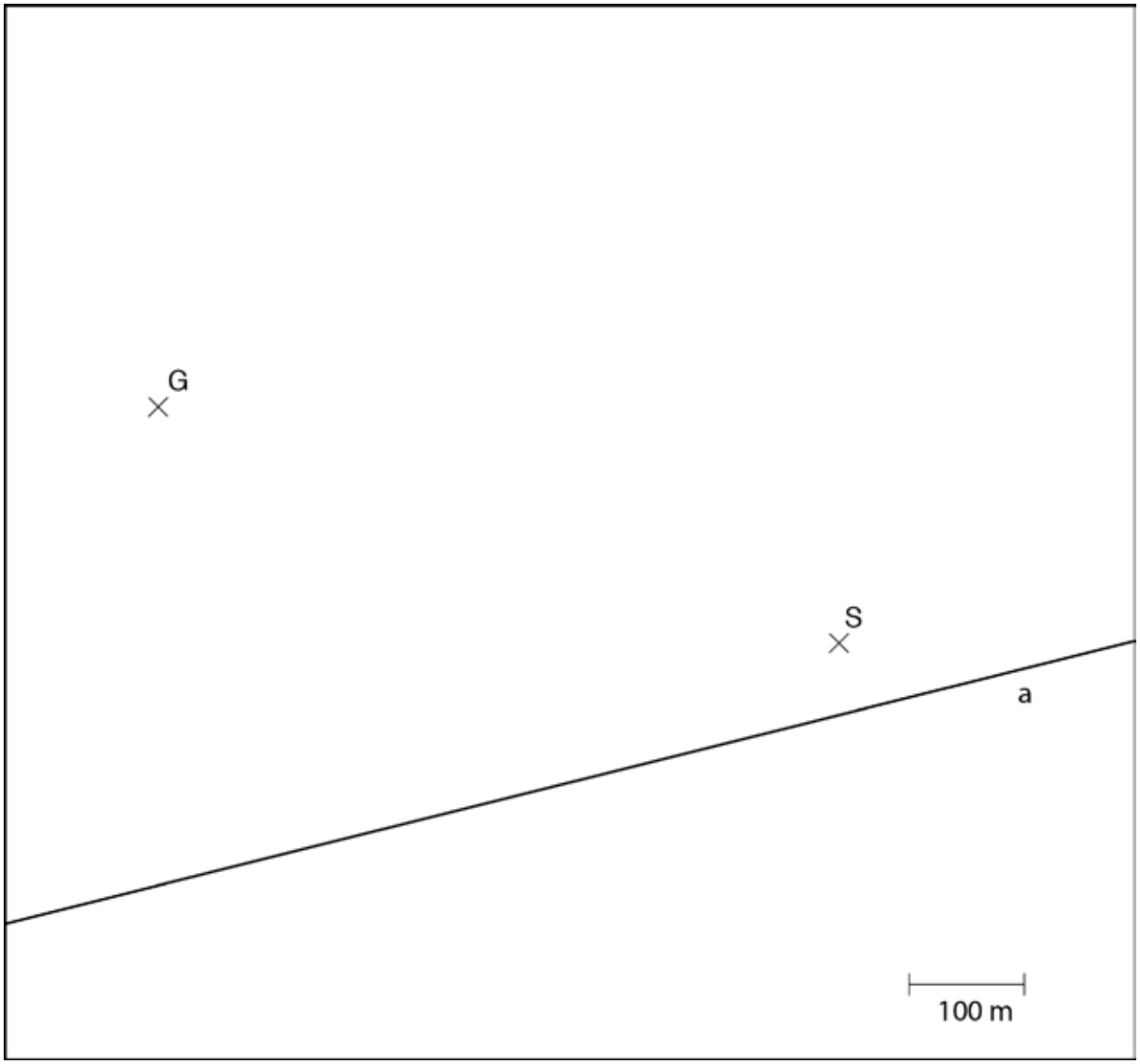

C2.3 – Im unten stehenden Plan bedeuten:
G: Grossmutter S: See a: Autobahn

Valeria wohnt mit ihrer Familie in einem Haus innerhalb des Plans. Sie wohnt näher beim See als bei der Grossmutter. Das Haus steht mehr als 300 m von der Autobahn entfernt. Konstruiere die Begrenzungslinien des Gebiets, in welchem Valerias Haus liegen kann. Schraffiere dieses Gebiet mit Bleistift.

E2.1 – Von den unten stehenden Würfelgebilden wird Teil B auf Teil A und Teil C auf Teil B gestellt. Es entsteht der Körper ABC. Körper ABC besteht aus 22 gleichen Würfelchen und wird in rosa Farbe getaucht. Kreuze in den Teilen A, B und C alle Würfelchen an, die beim Einfärben genau drei farbige Seiten erhalten.

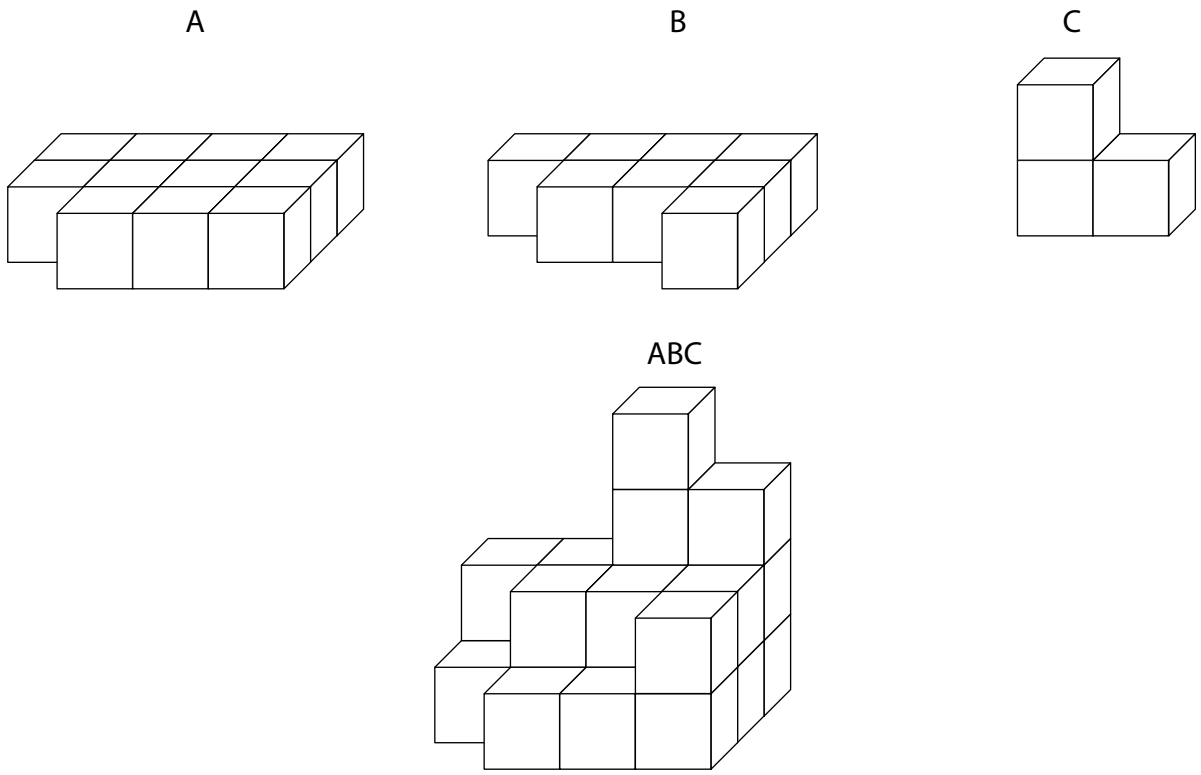

E2.2 – Zeichne einen Punkt Q, der von den Geraden g und h jeweils 2.5 cm Abstand hat.

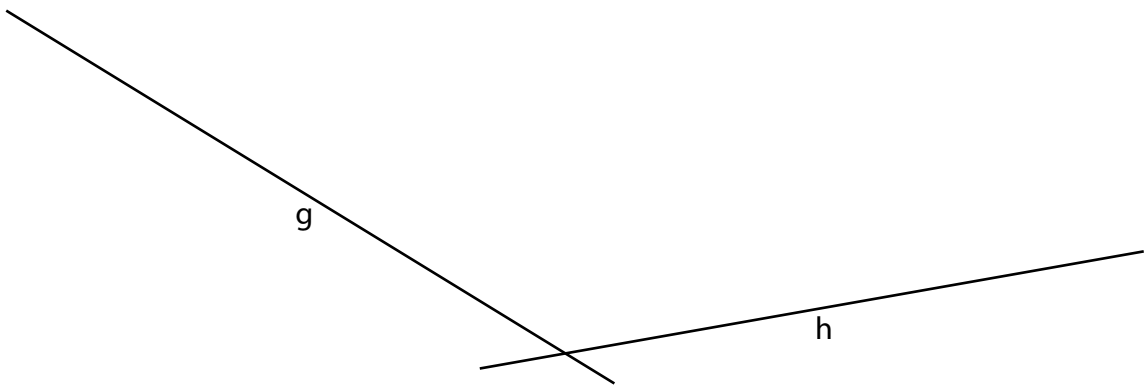

 © 2020 – Logos Lehrerteam | www.Logos-Lehrerteam.ch

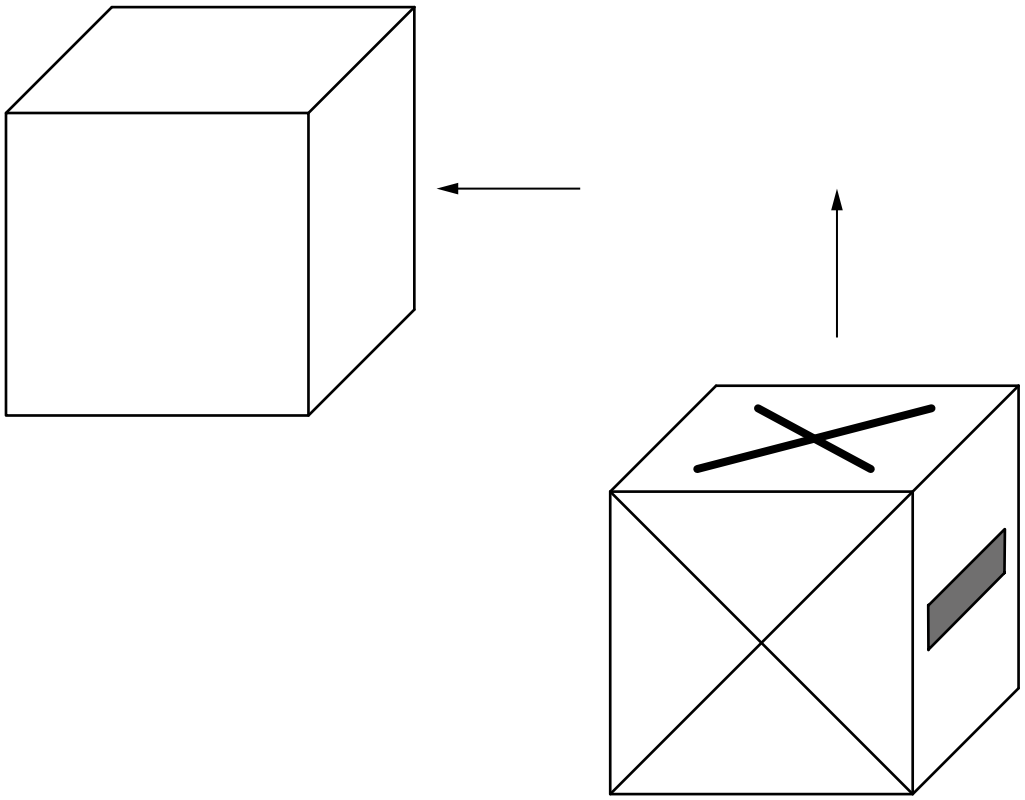

F2.1 – Der Würfel wird einmal nach hinten und einmal nach links gekippt. Zeichne die fehlenden Symbole ein.

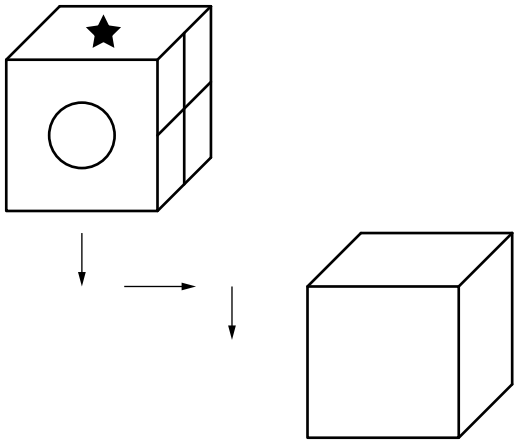

F2.2 – Der Würfel wird einmal nach vorne, einmal nach rechts und wieder nach vorne gekippt. Zeichne die fehlenden Symbole ein.

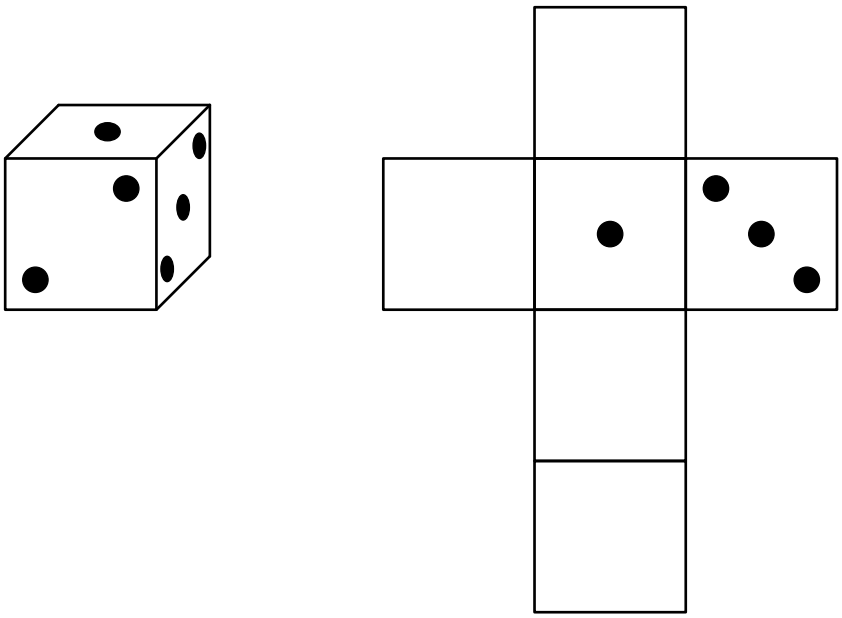

F2.3 – Zeichne auf dem Würfelnetz alle Symbole vom abgebildeten Würfel ein, also auch diejenigen, die auf dem Würfel nicht sichtbar sind.

Tipp: Bei einem Zahlenwürfel ergibt die Summe der Augen auf den jeweils gegenüberliegenden Seiten jeweils 7.

 © 2020 – Logos Lehrerteam | www.Logos-Lehrerteam.ch

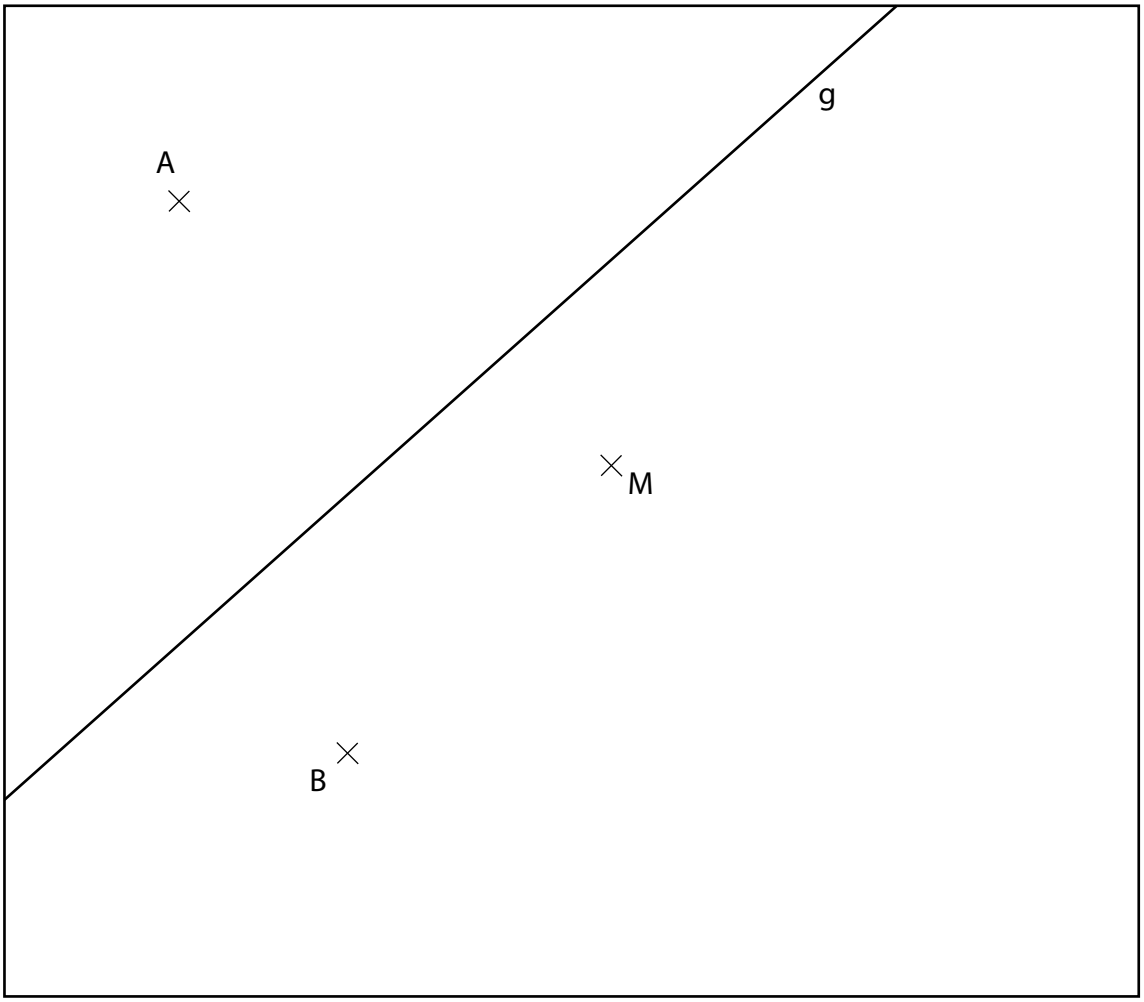

G2.1 – Bestimme das Gebiet.

Schraffiere das Gebiet, in dem die Punkte liegen, welche alle folgenden Bedingungen erfüllen:

- Sie liegen näher bei A als bei B;
- Sie haben maximal einen Abstand von 2 cm von der Geraden g;
- Sie haben mindestens einen Abstand von 3 cm vom Punkt M.

Woche 9

Repetition

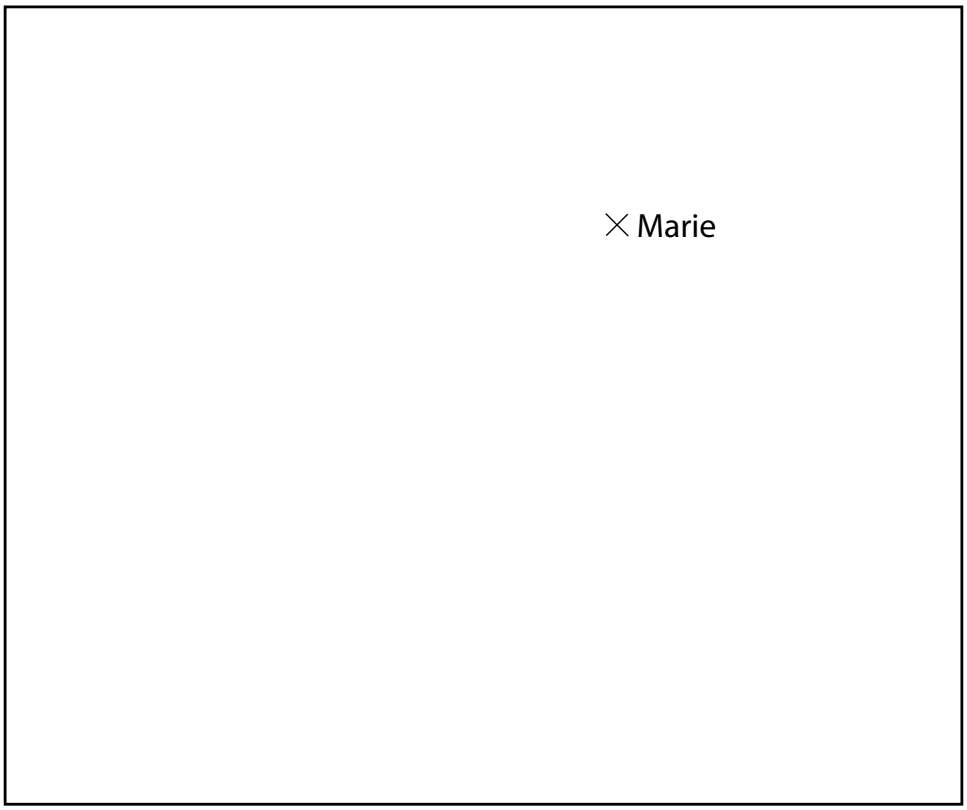

A1.1– Bestimme das Gebiet.

Innerhalb des abgebildeten Rechtecks wohnt Albert, innerhalb von 3 cm vom Rand des Rechtecks entfernt. Wir wissen auch, dass er in der oberen Hälfte des Rechtecks wohnt. Marie wohnt ebenfalls in der oberen Hälfte des Rechtecks (siehe Markierung).
Albert wohnt maximal 4 cm von Marie entfernt. Zeichen alle Punkte ein, in denen Albert leben könnte.

 © 2020 – Logos Lehrerteam | www.Logos-Lehrerteam.ch

Woche 10

Koordinatensystem

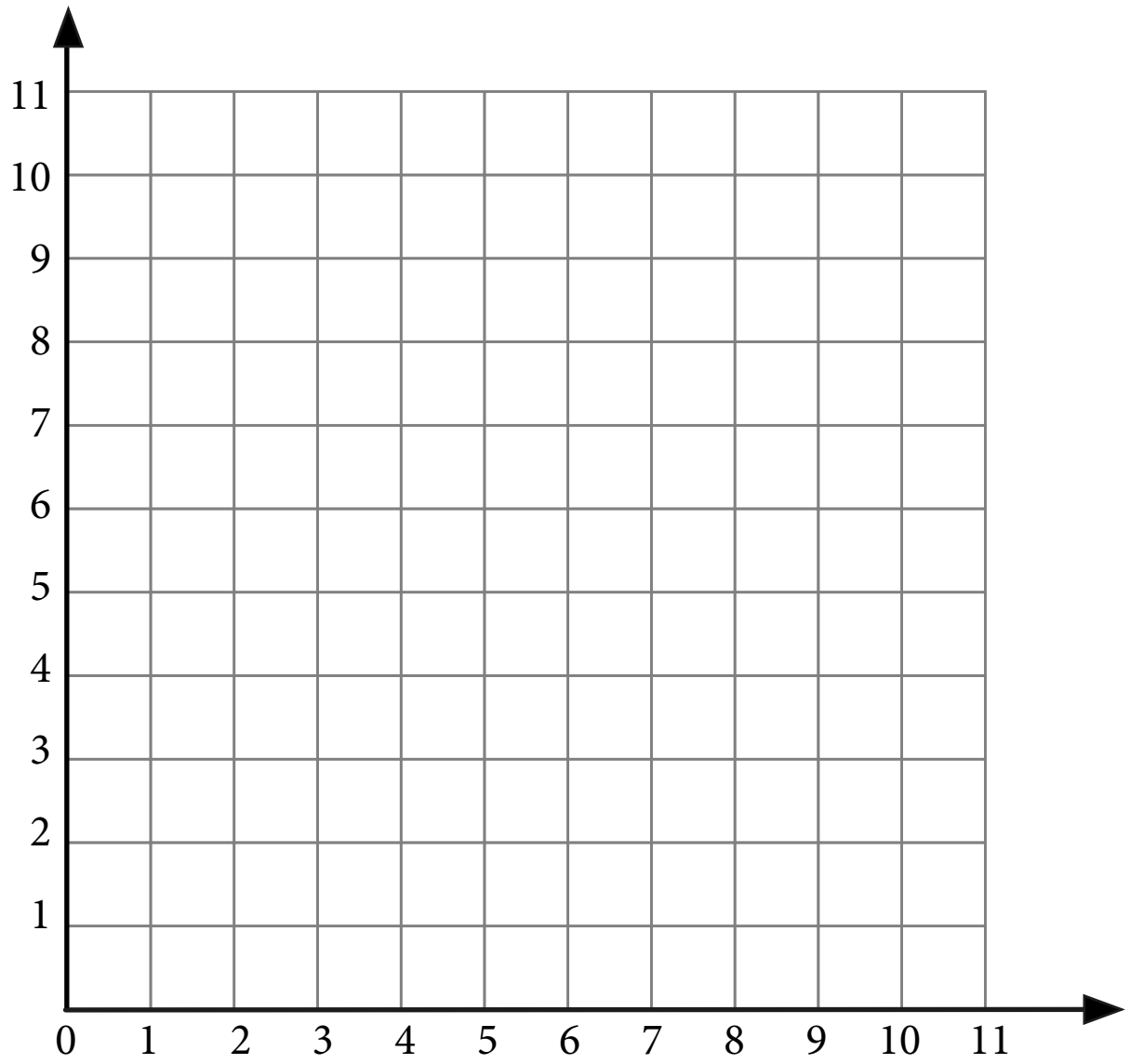

C2.1– Zeichne im Koordinatensystem folgende Punkte ein: A (1/3), B (4/1), C (8/7) und D (5/9). Verbinde die vier Punkte. Welche Figur ergibt sich aus ihnen?

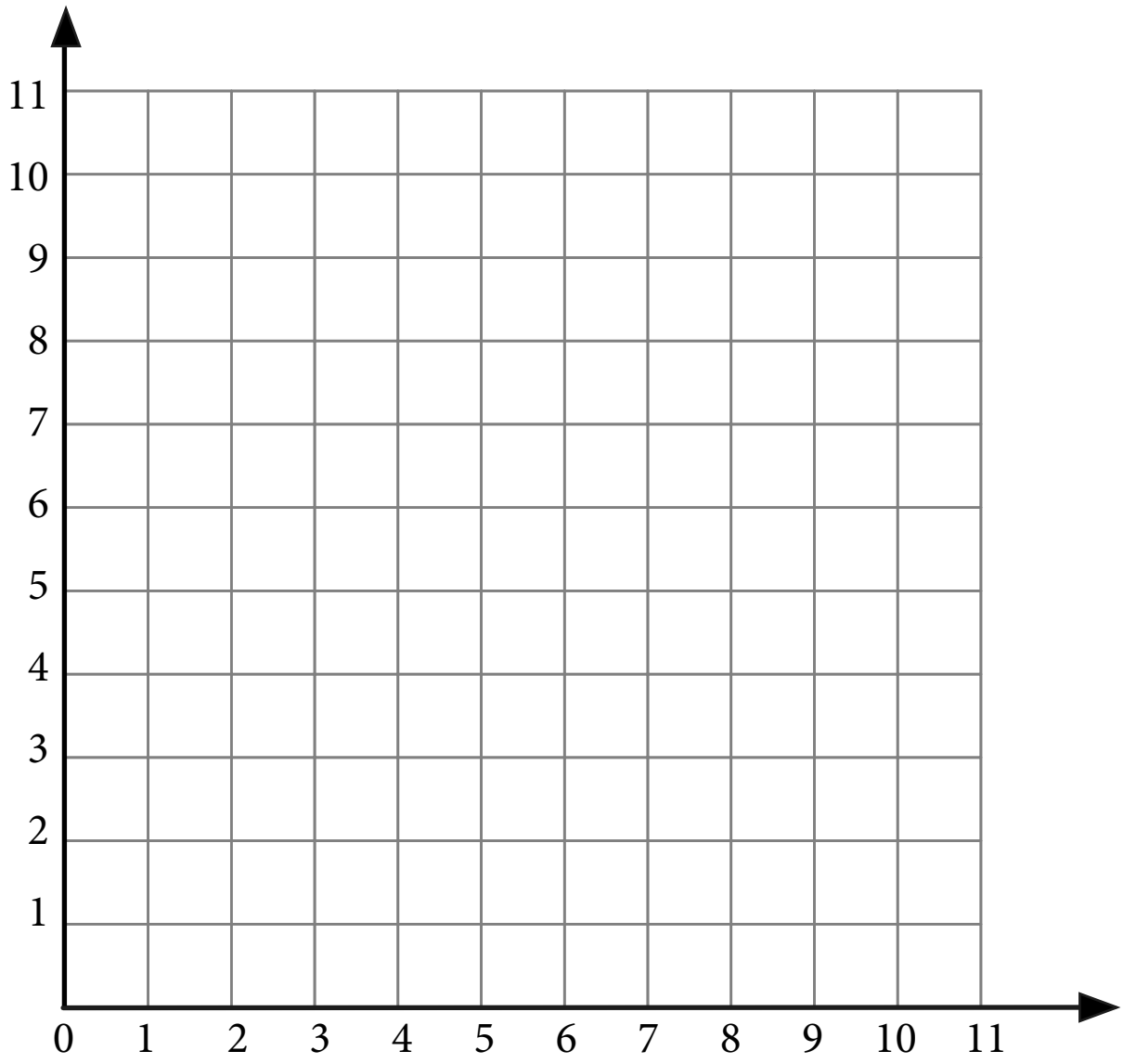

C2.2– Zeichne im Koordinatensystem folgende Punkte ein: A (1/3), B (3/1), C (5/3) und D (3/5).

a) Verbinde die vier Punkte. Welche Figur ergibt sich aus ihnen?

b) Verdopple nun den Umfang der Figur. Beginne mit dem neuen Punkt A bei den Koordinaten (3/7).

 © 2020 – Logos Lehrerteam | www.Logos-Lehrerteam.ch

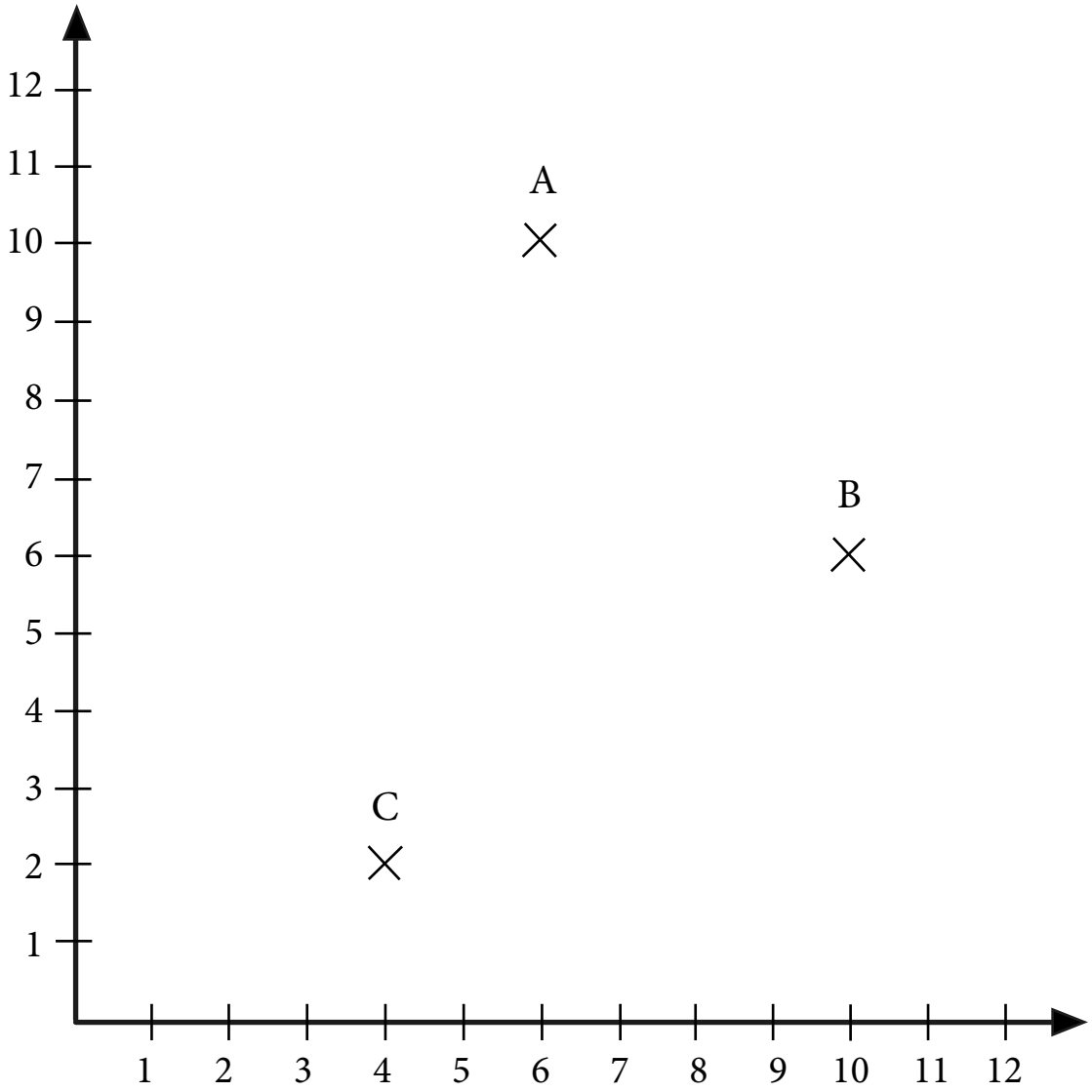

C2.3 – Bestimme die Koordinaten der markierten Punkte mithilfe des Geodreiecks und notiere sie.

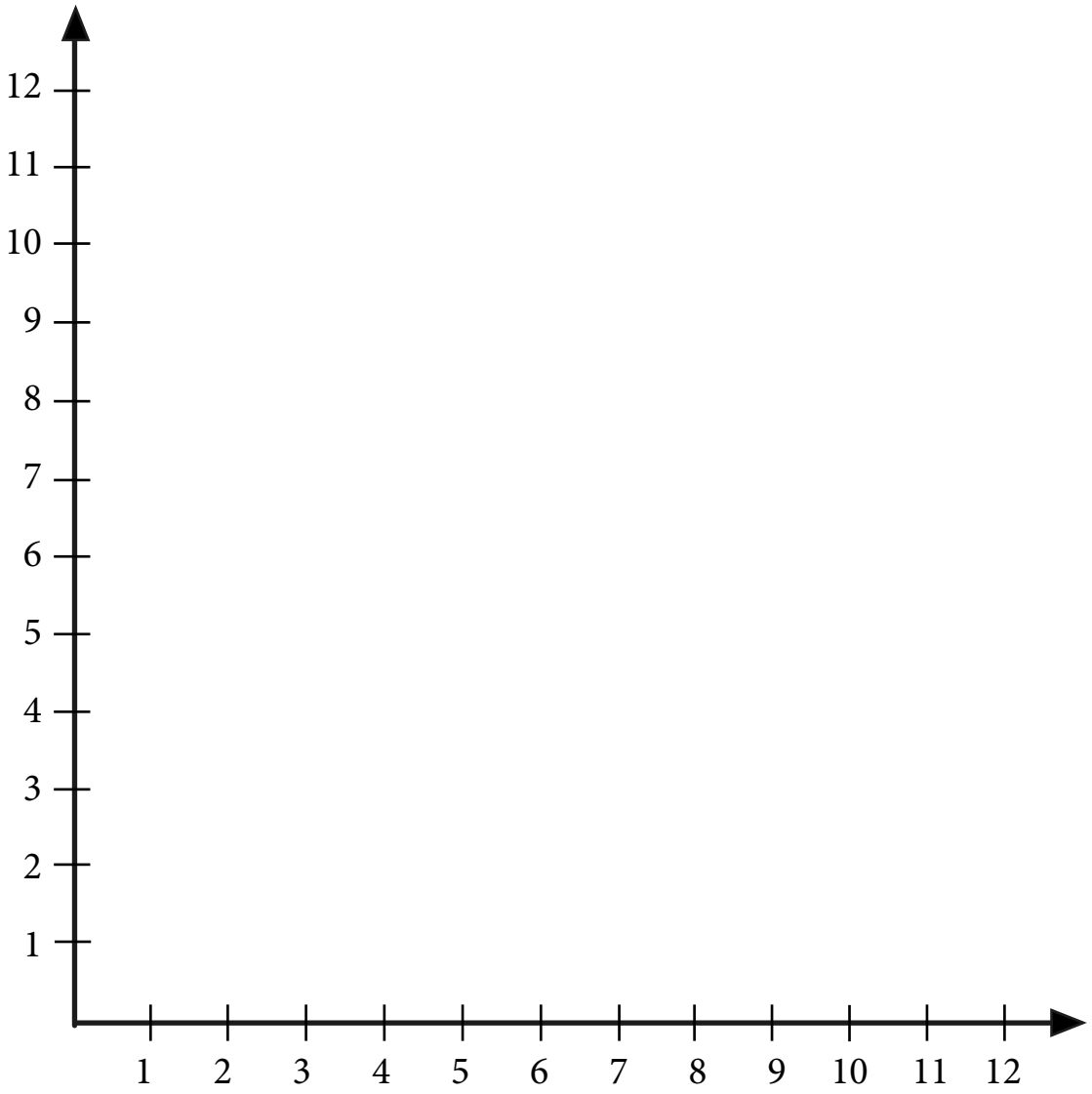

C2.4 – Trage die Punkte mithilfe des Geodreiecks im Koordinatensystem ein.

A (7/11), B (4/3), C (12/7)

 © 2020 – Logos Lehrerteam | www.Logos-Lehrerteam.ch

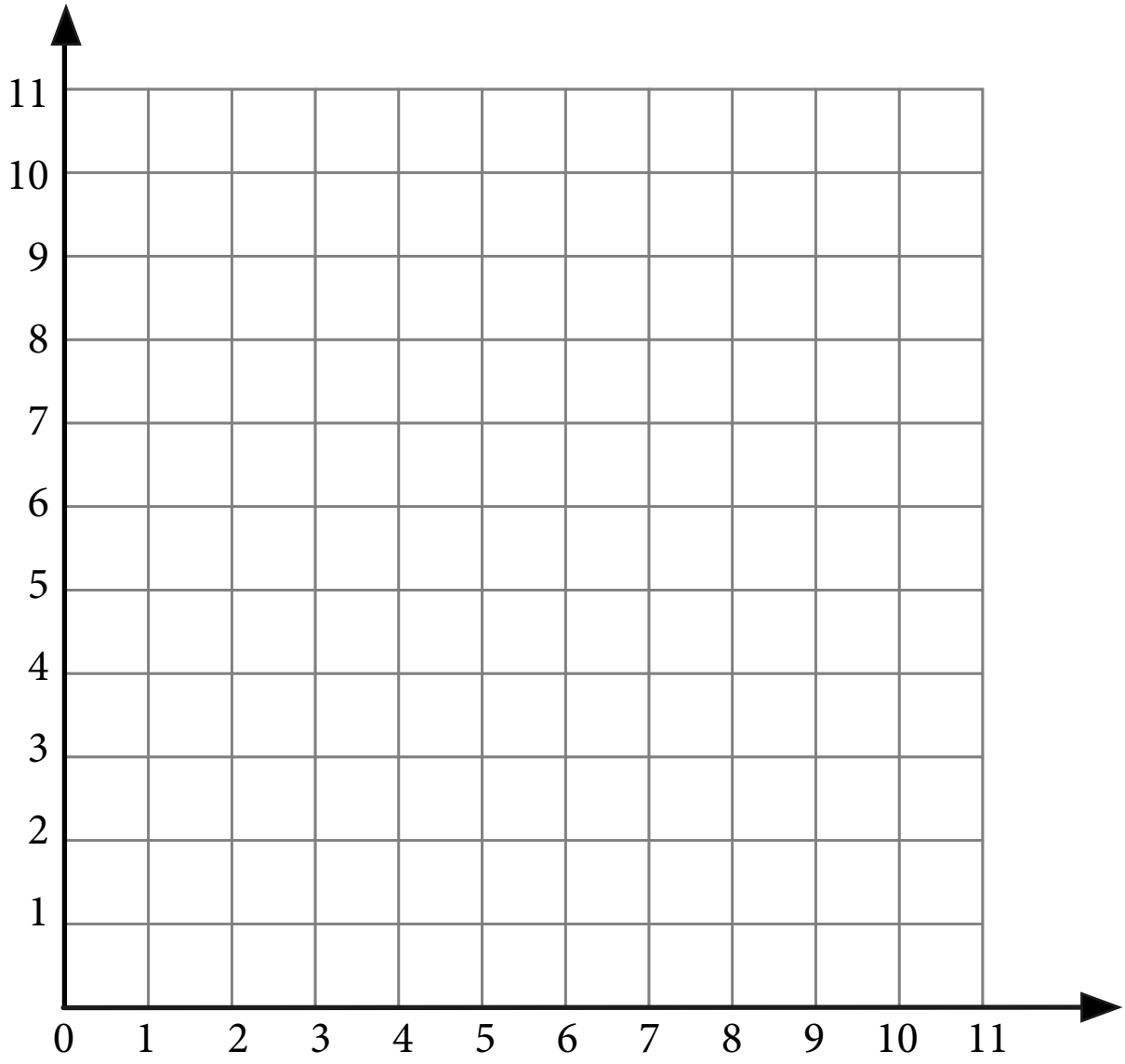

F2.1 – Zeichne im Koordinatensystem die fünf folgenden Figuren ein und bestimme sie.

1. Figur (rosa): A (2/0), B (4/4), C (0/4)

2. Figur (violett): A (7/4), B (9/6), C (7/8), D (5/6)

3. Figur (blau): A (9/7), B (11/7), C (11/11), D (9/11)

4. Figur (grün): A (3/1), B (9/1), C (9/5)

5. Figur (rot): A (4/5), B (5/9), C (1/8)

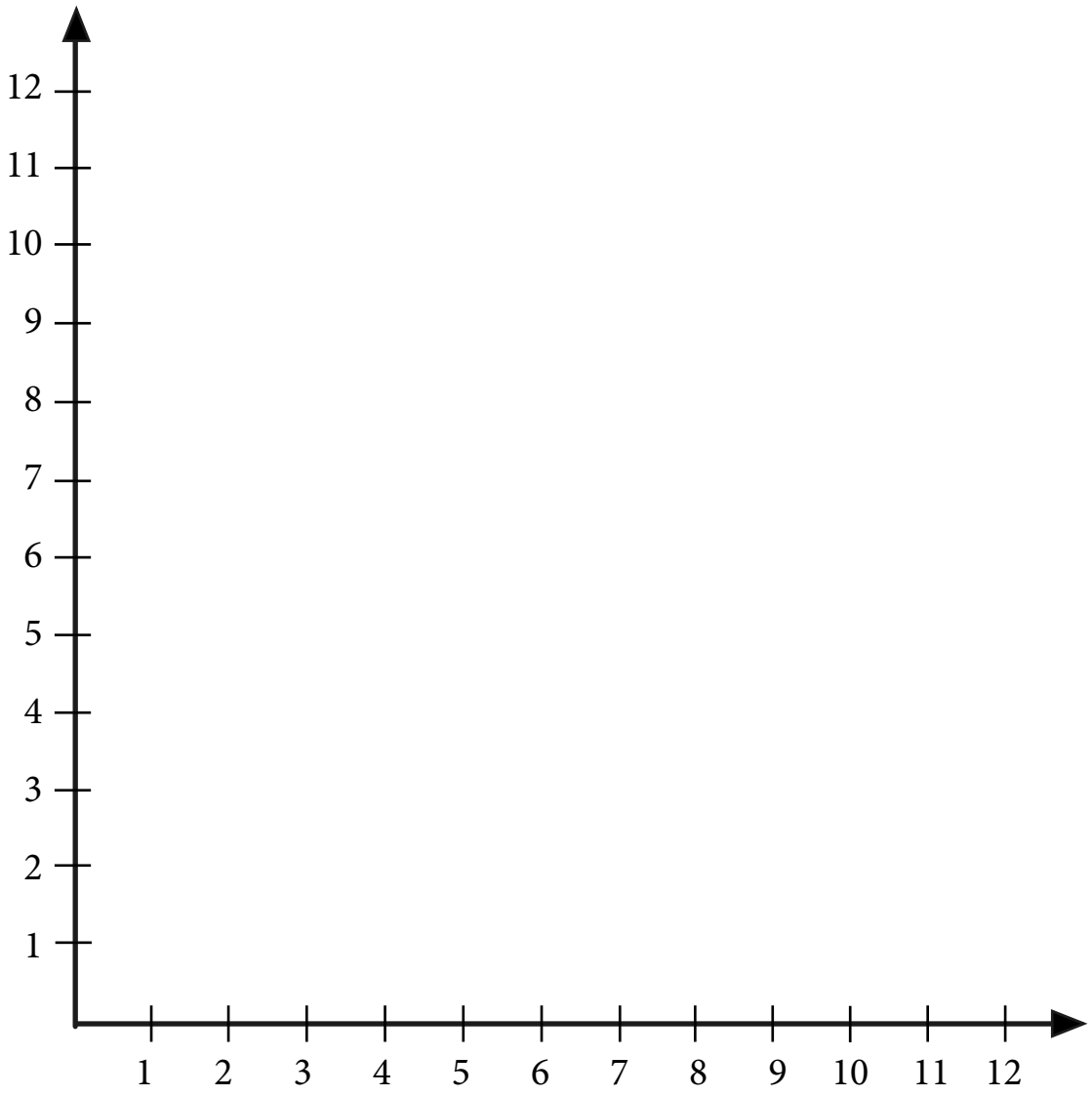

F2.2 – Trage die Punkte ins Koordinatensystem ein und bestimme die entstandene Figur.

A (6/6), B(10/2), C (10/8), D (6/10)

 © 2020 – Logos Lehrerteam | www.Logos-Lehrerteam.ch

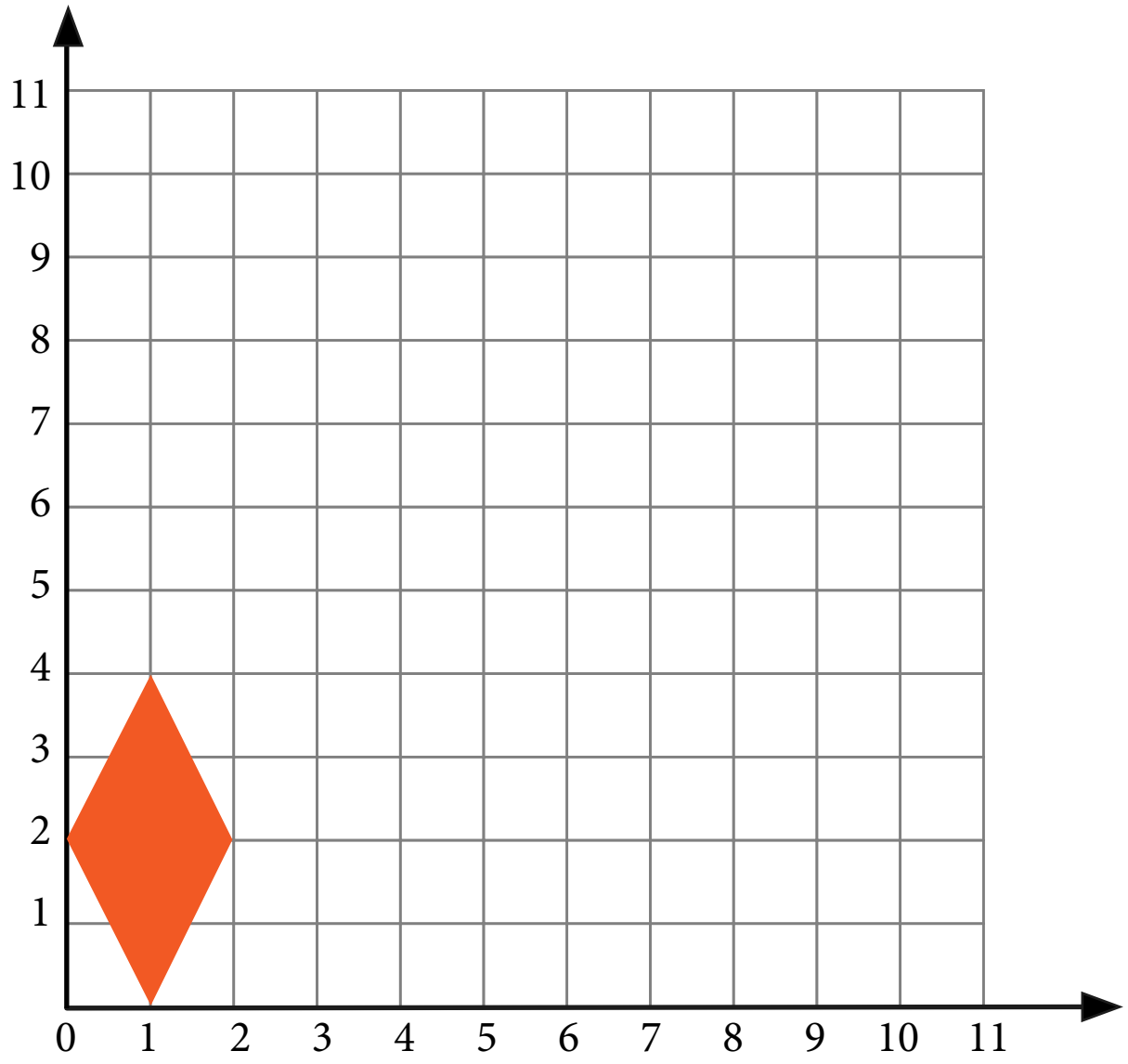

F2.3 – Verdopple den Umfang der orangen Figur. Zeichne sie daneben ein. Beginne beim Punkt (5/0).

Woche 11

Probier‘s aus!

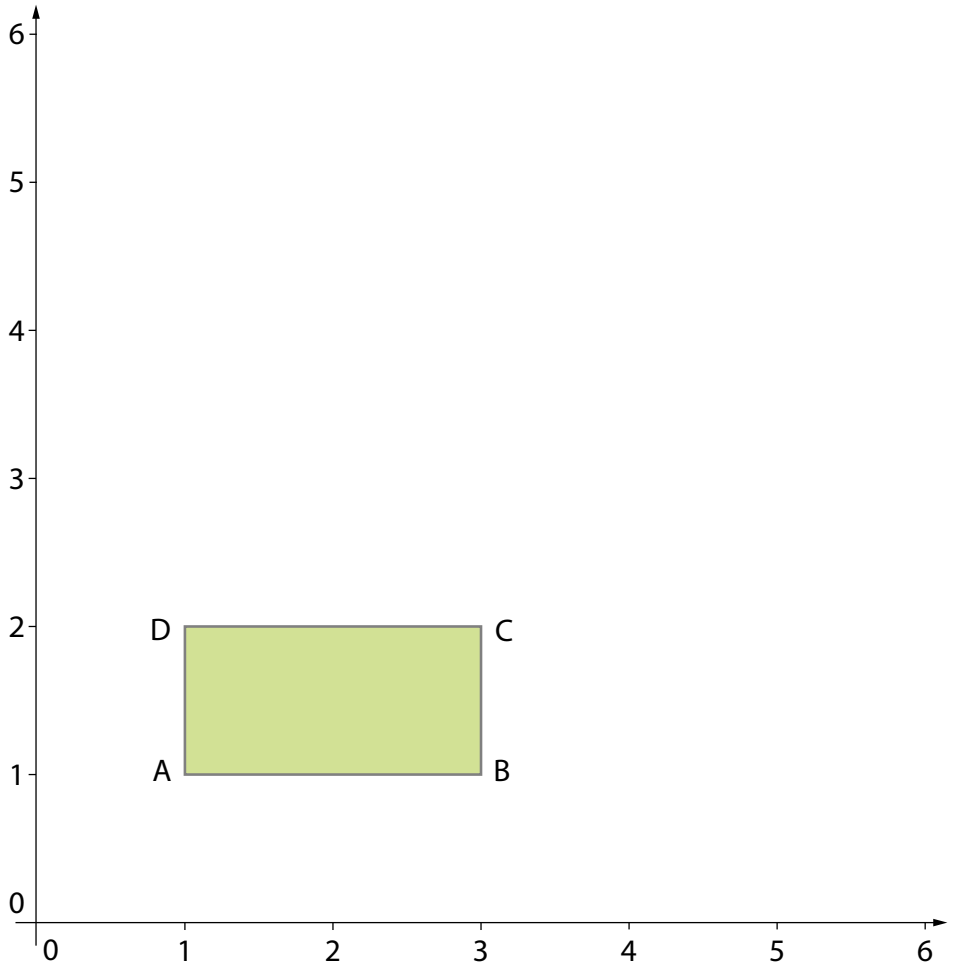

B2.3– Das Rechteck ABCD soll so verschoben werden, dass der neue Punkt A die Koordinaten (3/4) hat.

 © 2020 – Logos Lehrerteam | www.Logos-Lehrerteam.ch

Fläche

C2.2– Bestimme die Fläche der abgebildeten Figur. Gib die Lösung in m² an. Die Skizze ist massstabgetreu.

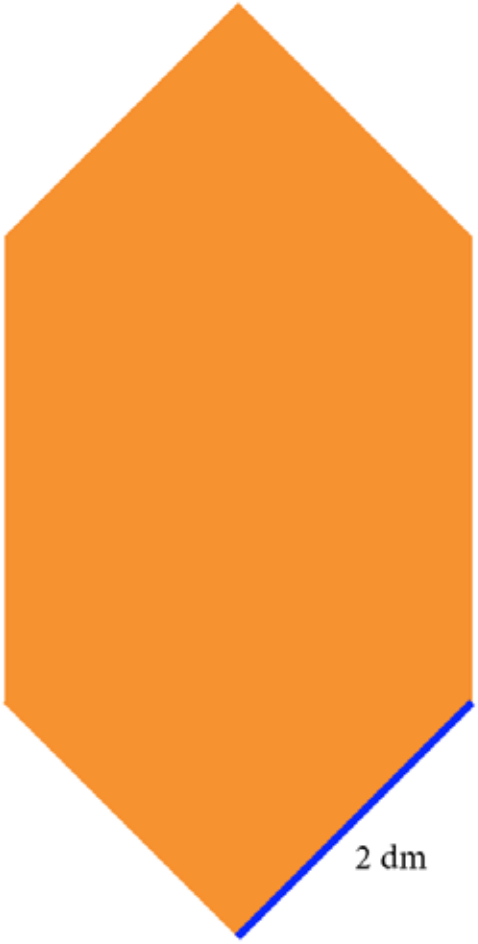

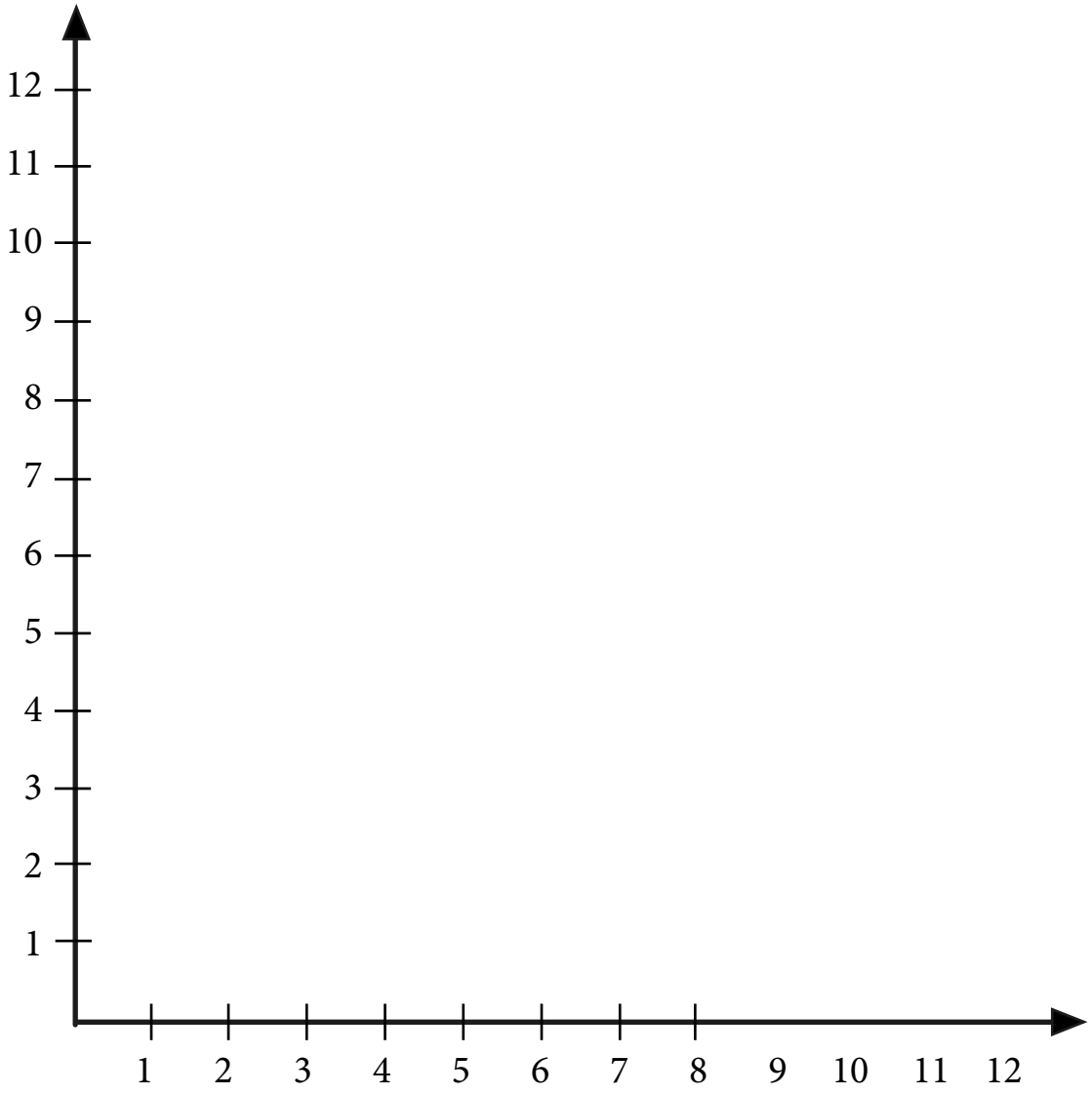

E2.1 – Trage die Punkte mithilfe des Geodreiecks im Koordinatensystem ein.

A (7/11), B (4/3), C (12/7)

 © 2020 – Logos Lehrerteam | www.Logos-Lehrerteam.ch

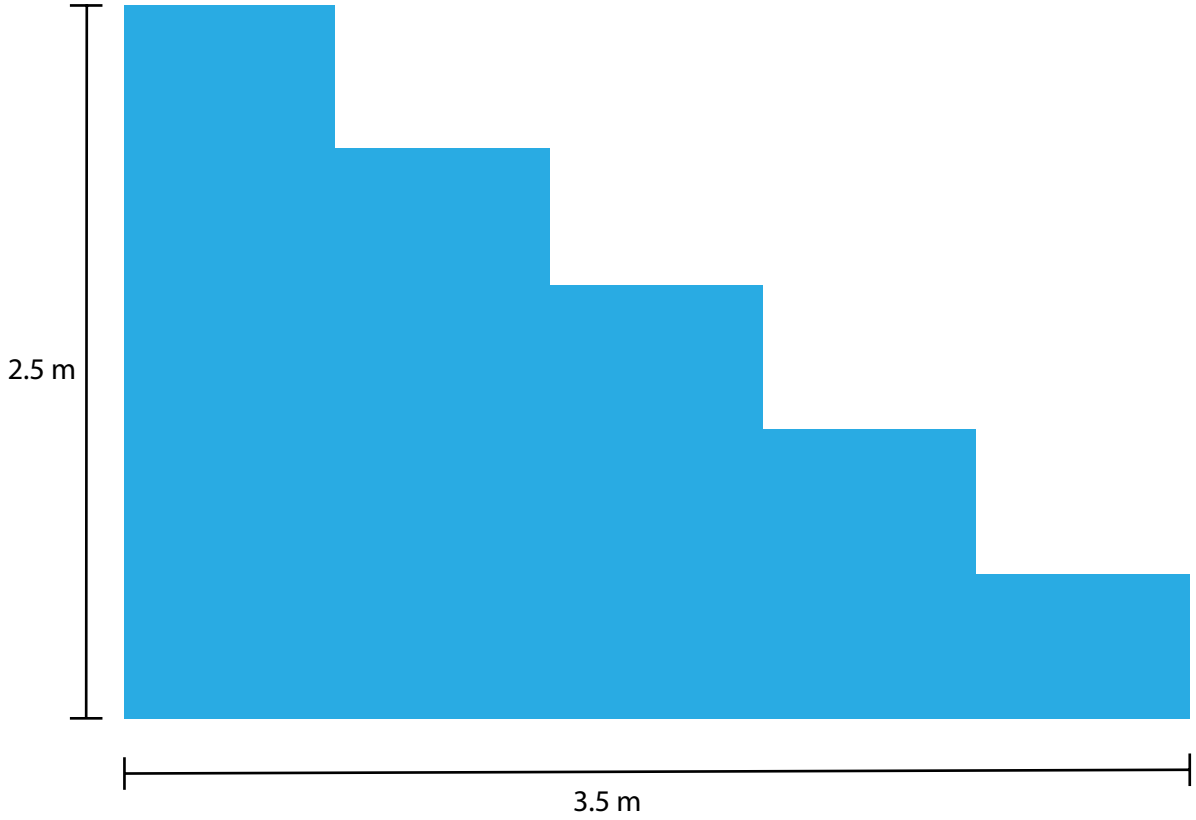

F2.1 – Bestimme die Fläche der abgebildeten Figur.

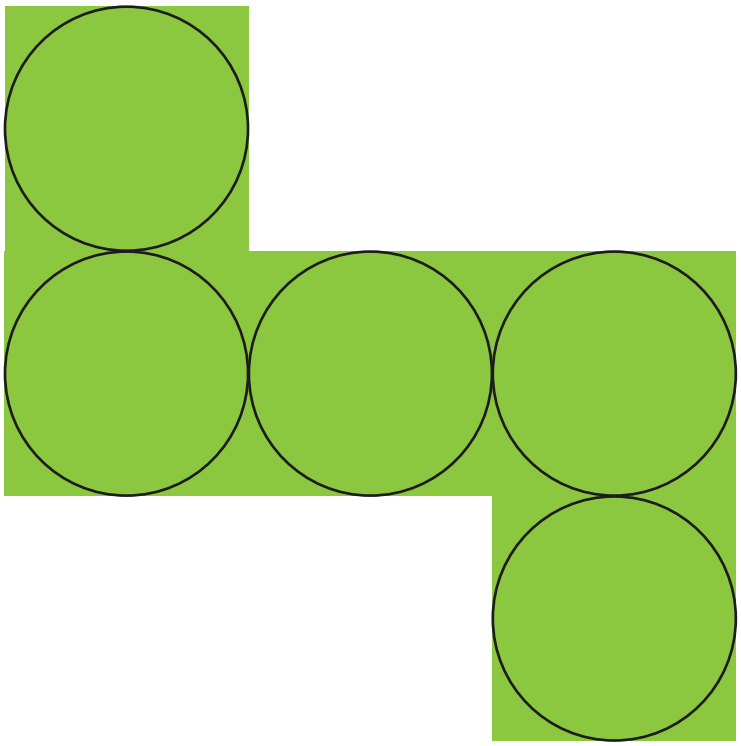

F2.2 – Bestimme die Fläche der abgebildeten Figur. Gib die Lösung in cm^2 an. Alle Kreise sind gleich gross und haben einen Radius von 6 mm.

 © 2020 – Logos Lehrerteam | www.Logos-Lehrerteam.ch

Woche 12

Prüfungsserie

F1.1– Prüfungsserie 1, Aufgabe 7

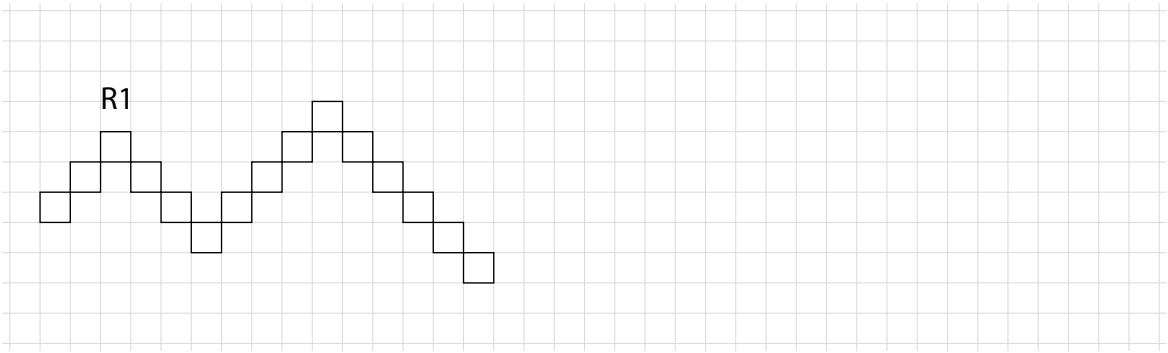

Otto malt ein Muster auf Häuschenpapier. Unten siehst du den Anfang des Musters. Er zeichnet ein regelmässiges Kunstwerk, welches insgesamt 6 mal die Richtung wechselt (der erste Richtungswechsel R1 ist in der Zeichnung markiert).

a) Wie viele Häuschen zeichnet Otto insgesamt?

b) Wie viele Häuschen liegen zwischen dem höchsten und dem tiefsten Häuschen?

c) Wie viel mal würde sich die Richtung insgesamt wechseln, wenn Otto 5 mal so viele Häuschen zeichnen würde?

 © 2020 – Logos Lehrerteam | www.Logos-Lehrerteam.ch

Geometrie

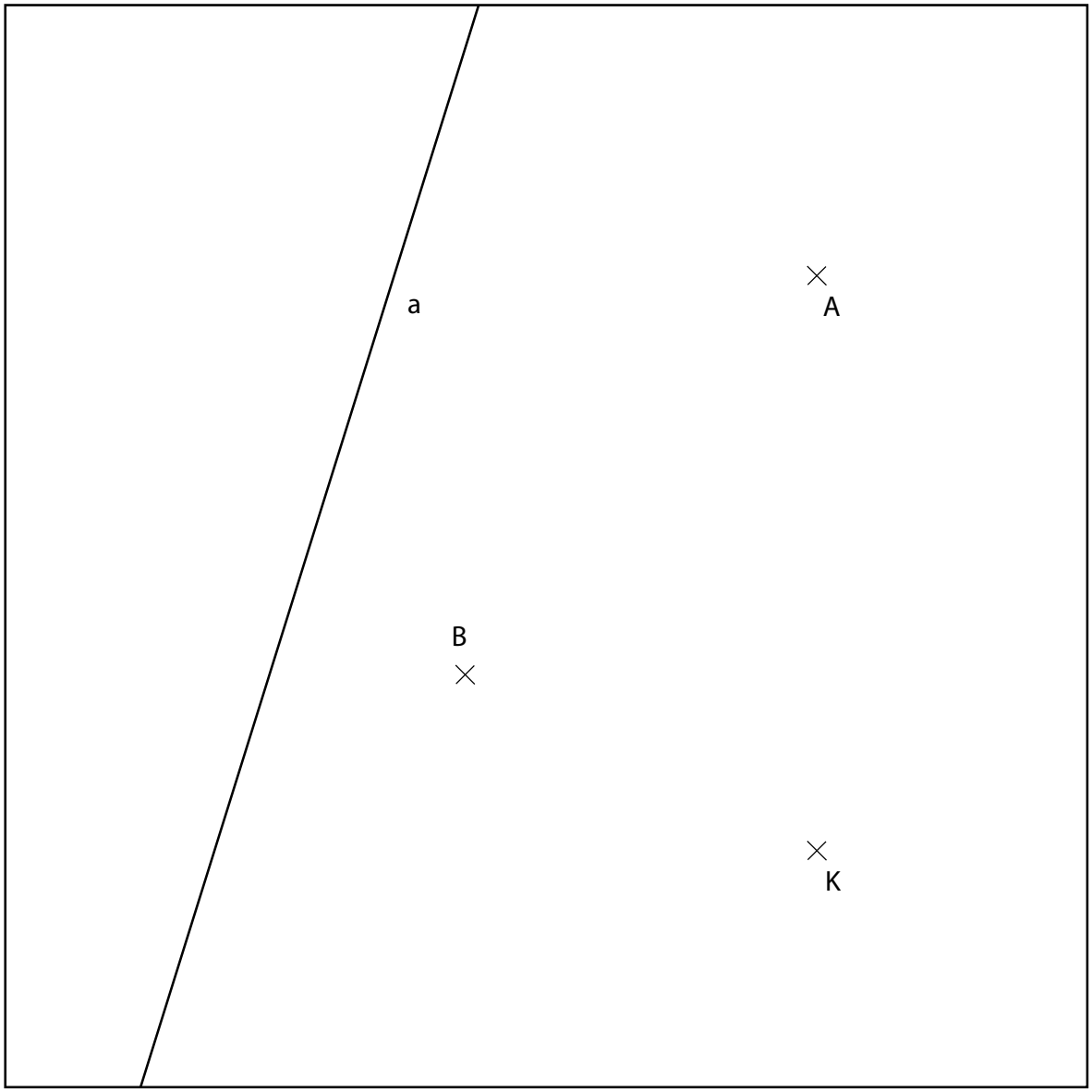

F1.1– Prüfungsserie 1, Aufgabe 9

Laura sucht einen Schatz. Er befindet sich irgenwo im unten markierten Gebiet. Er liegt mindestens 3 cm (auf der Karte) entfernt von der Autobahn a. Wir wissen auch, dass er von Haus A und Haus B denselben Abstand hat. Der Schatz liegt zudem mindestens so weit entfernt von der Kirche K wie der Abstand von Kirche zu Haus A. Markiere das Gebiet, in dem der Schatz liegen könnte.

 © 2020 – Logos Lehrerteam | www.Logos-Lehrerteam.ch

Volumen

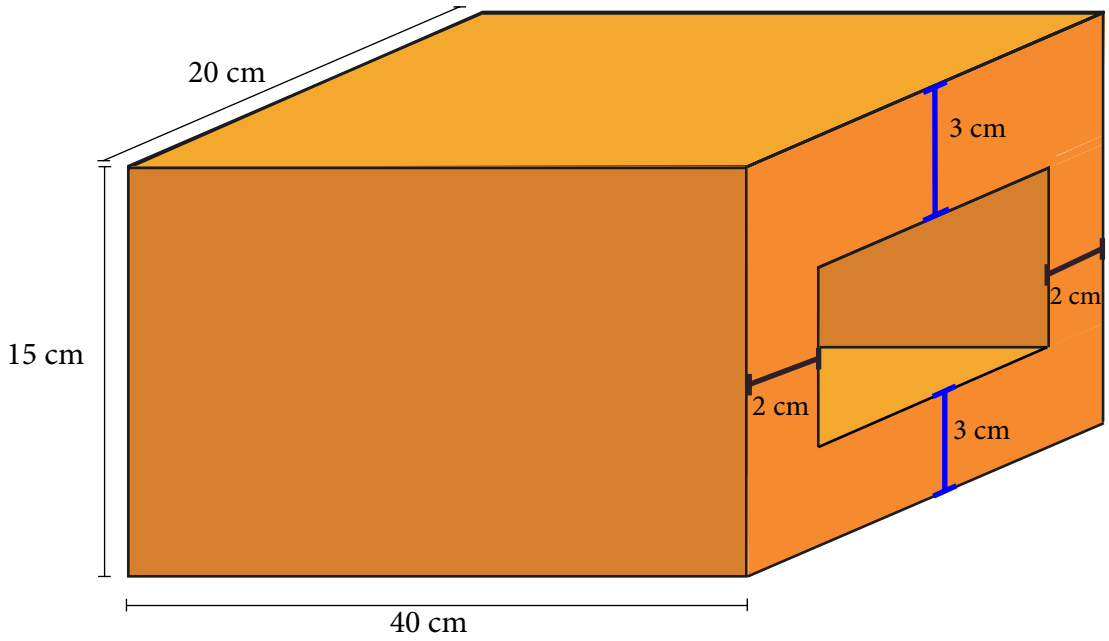

C2.3 – Berechne das Volumen des farbigen Körpers. Das «Loch» in der Mitte des Körpers ist durchgängig.

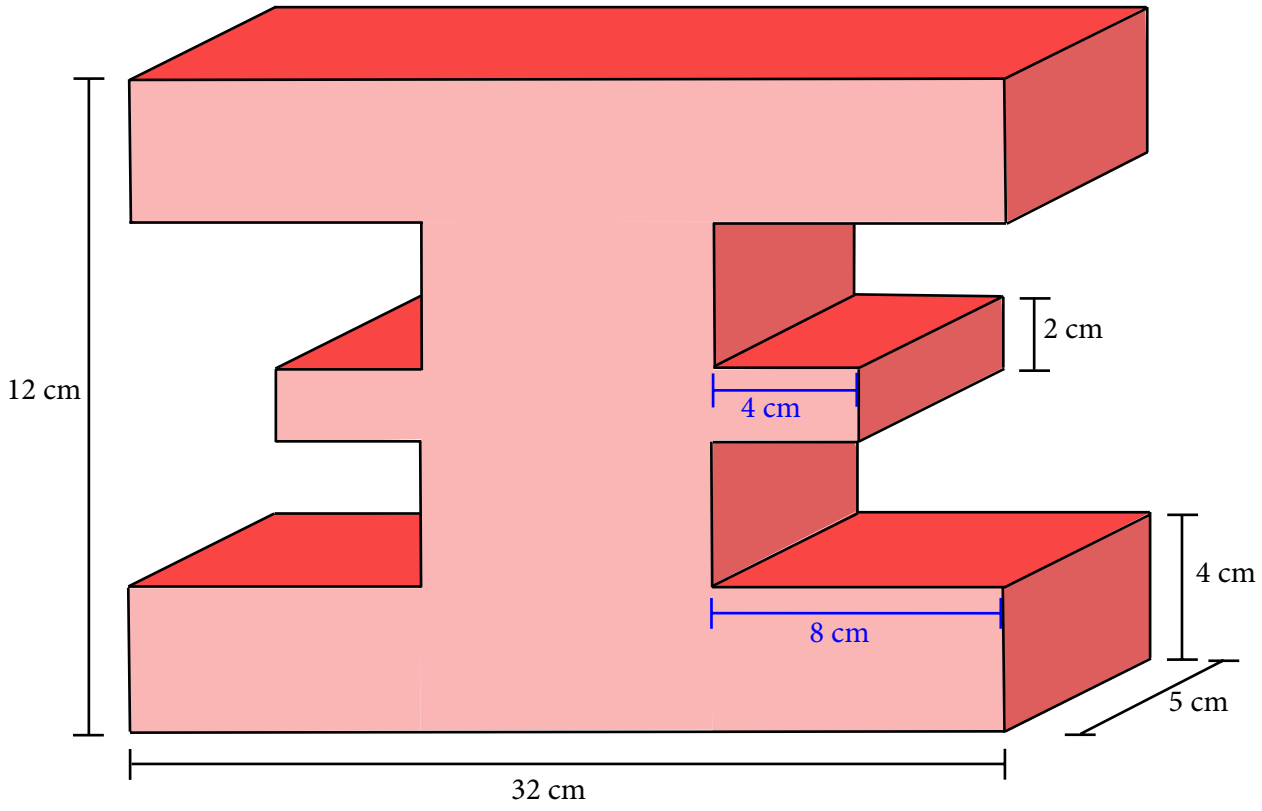

F2.3 – Berechne das Volumen des ganzen Körpers. Der Körper ist sowohl horizontal als auch vertikal achsensymmetrisch.

 © 2020 – Logos Lehrerteam | www.Logos-Lehrerteam.ch

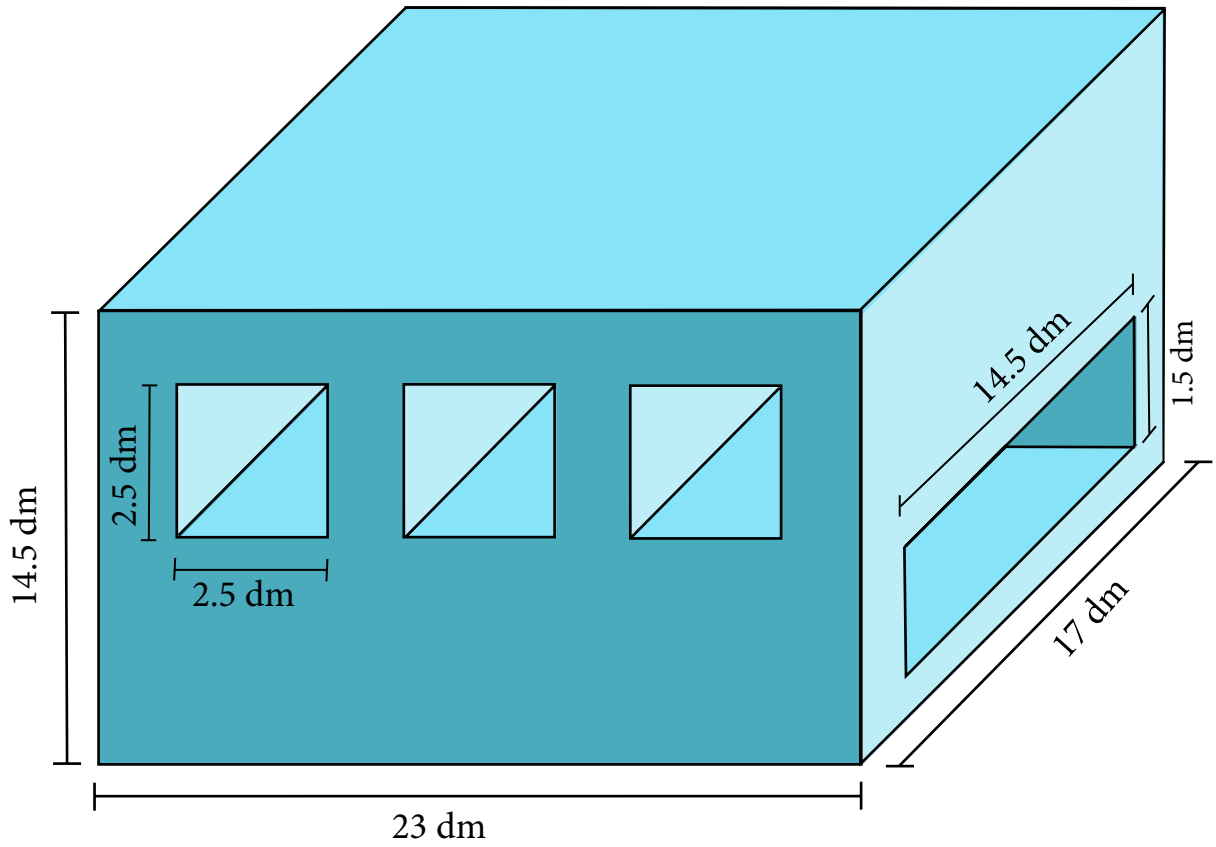

G2.1 – Berechne das Volumen des farbigen Körpers. Die «Löcher» sind durchgängig.

Woche 13

Gesamtrepetition

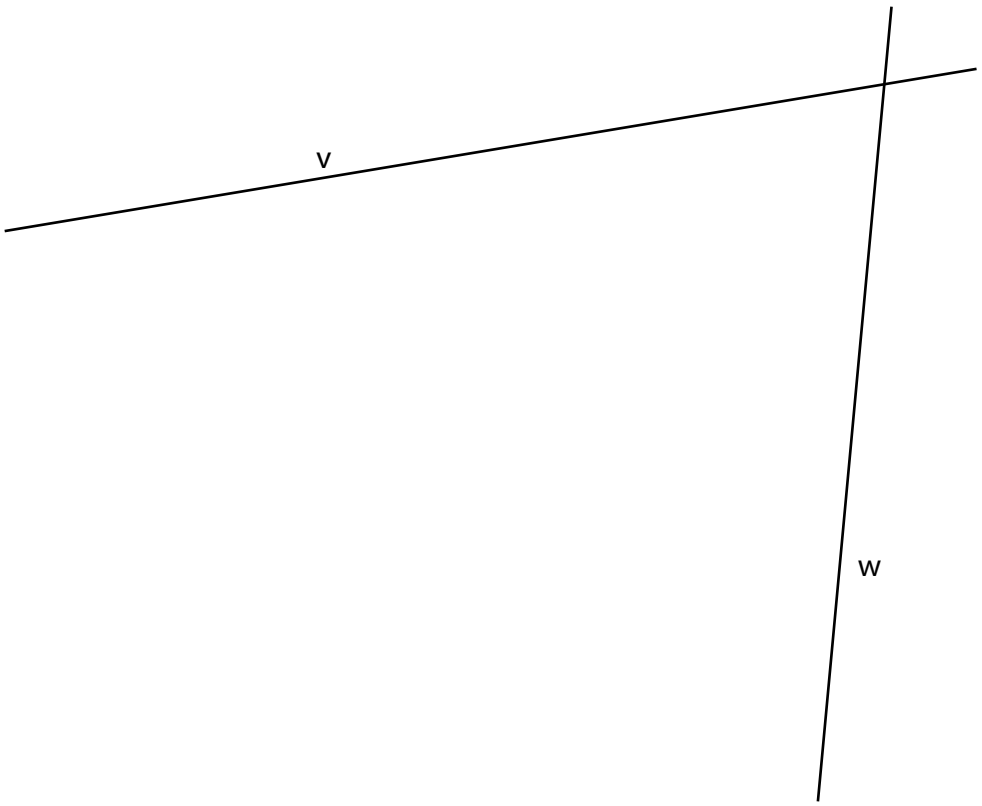

G1.5 – Zeichne einen Punkt P, der von der Geraden v den Abstand 4 cm und von der Geraden w den Abstand 5 cm hat.

 © 2020 – Logos Lehrerteam | www.Logos-Lehrerteam.ch

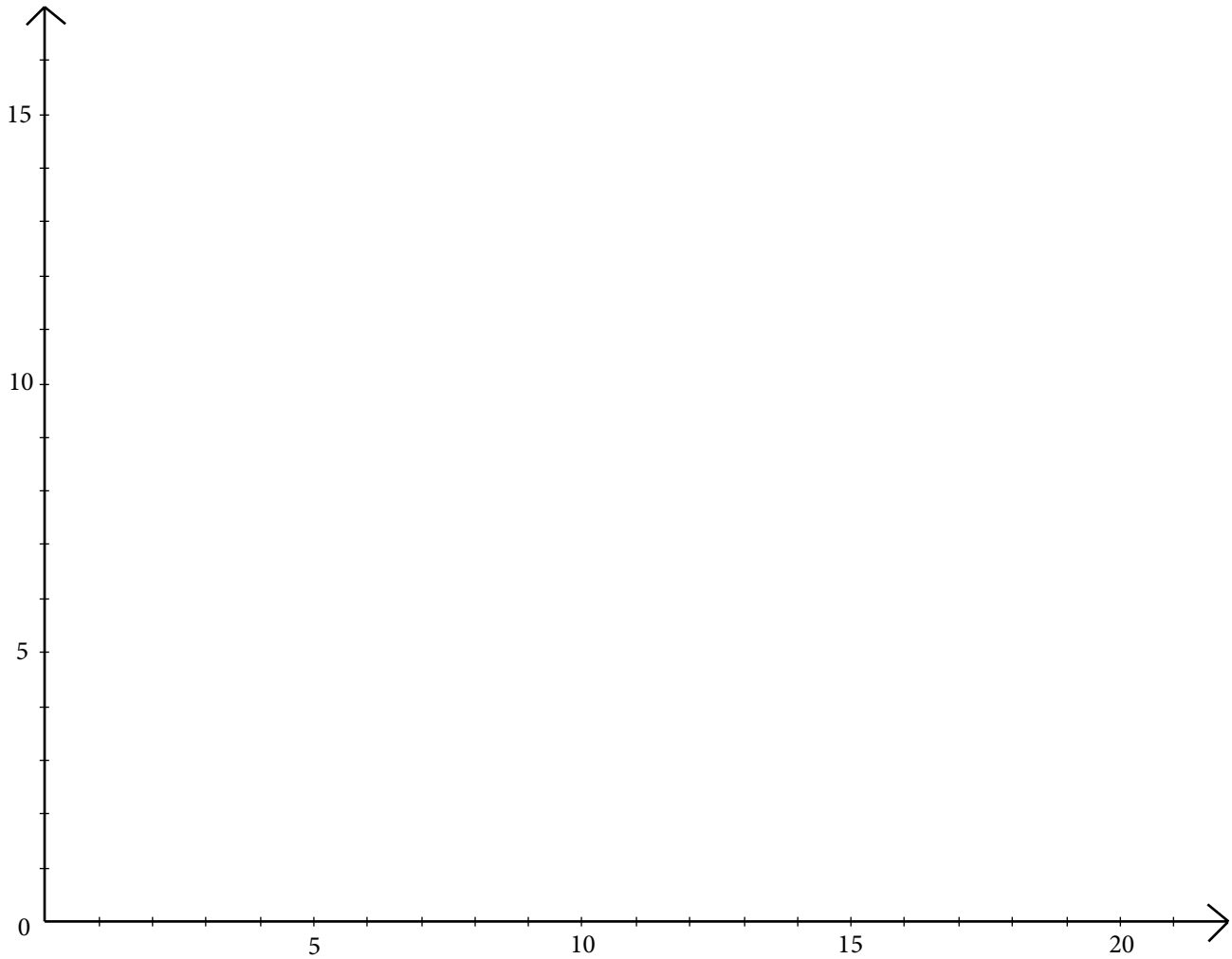

C2.3 – Zeichne die folgenden Punkte im Koordinatensystem ein und verbinde sie in alphabetischer Reihenfolge. Verbinde den letzten Punkt mit dem ersten.

Koordinaten:

A (9/15), B (12/12), C (16/13), D (14/9), E (16/6), F (12/7), G (9/4), H (9/8), I (5/10), J (9/11)

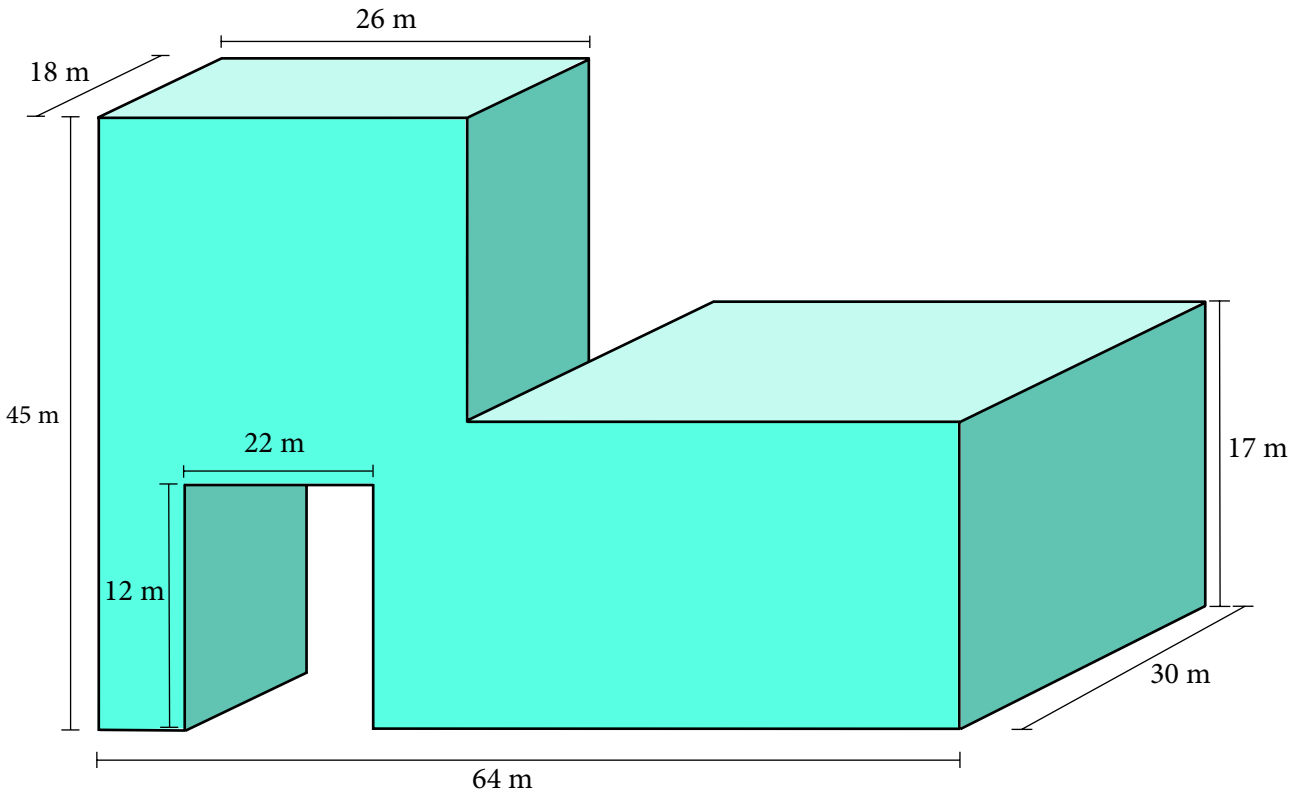

C2.5 – Fläche und Volumen

a) Berechne die Grundfläche der Figur, also diejenige Fläche, die auf dem Boden steht.

b) Berechne das Volumen der Figur.

 © 2020 – Logos Lehrerteam | www.Logos-Lehrerteam.ch

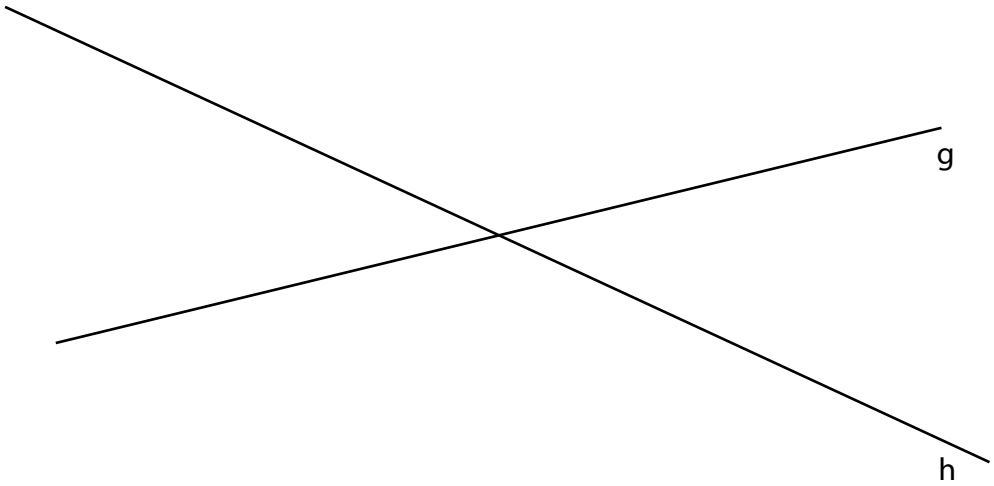

F2.6 – Finde alle Punkte, die von der geraden g den Abstand 4 cm und von der Geraden h den Abstand 3 cm haben.

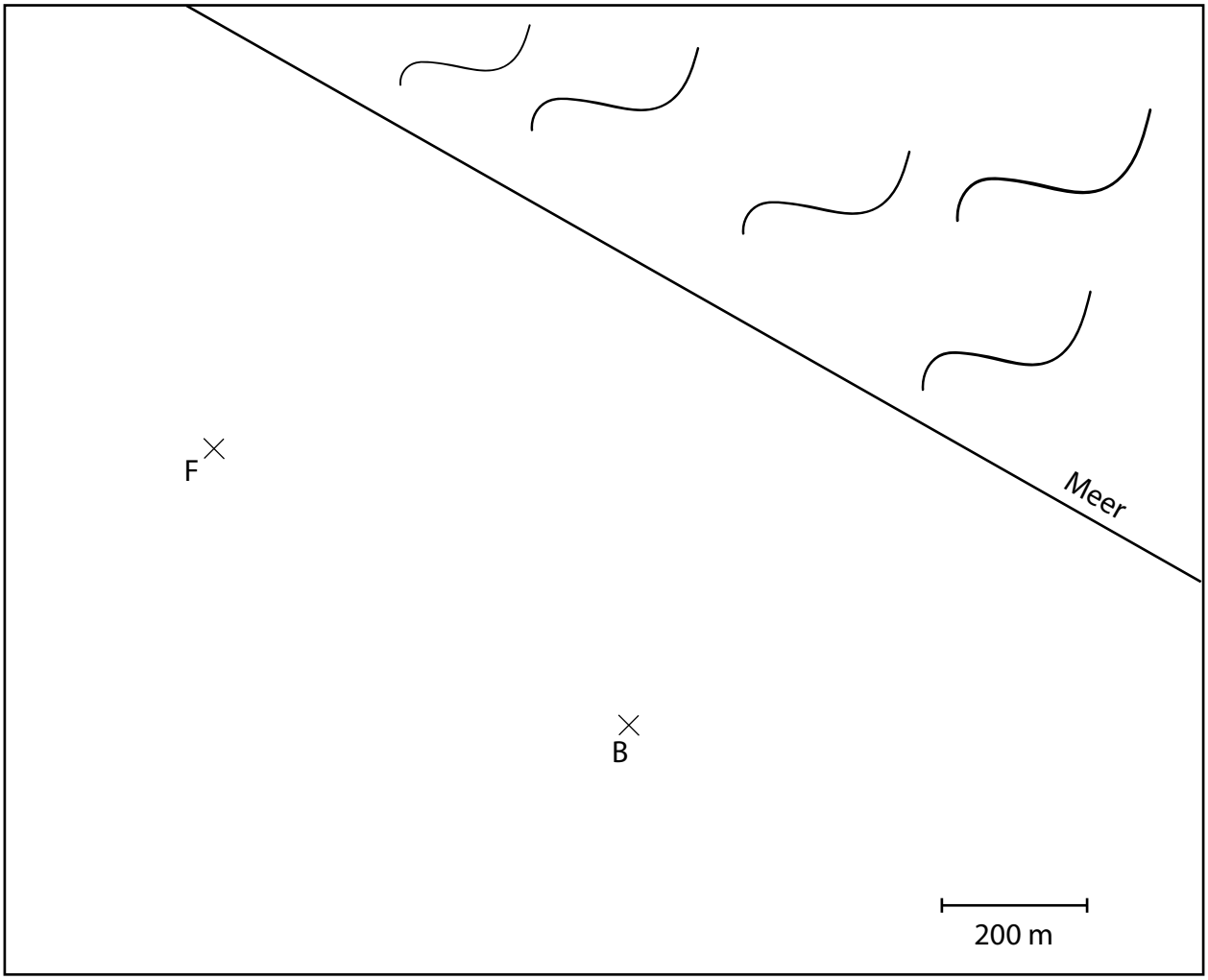

F2.7 – Ein Pirat kann sich nur noch ungefähr erinnern, wo er seinen Schatz vergraben hat. Er weiss noch:

- Der Schatz ist näher beim Baum (B) als beim Fels (F).
- Der Schatz ist mindestens 200 m vom Meer entfernt.
- Vom Fels aus muss man nicht weiter als 600 m gehen bis zum Schatz.

Schraffiere das Gebiet, in dem der Pirat seinen Schatz vergraben hat.

 © 2020 – Logos Lehrerteam | www.Logos-Lehrerteam.ch

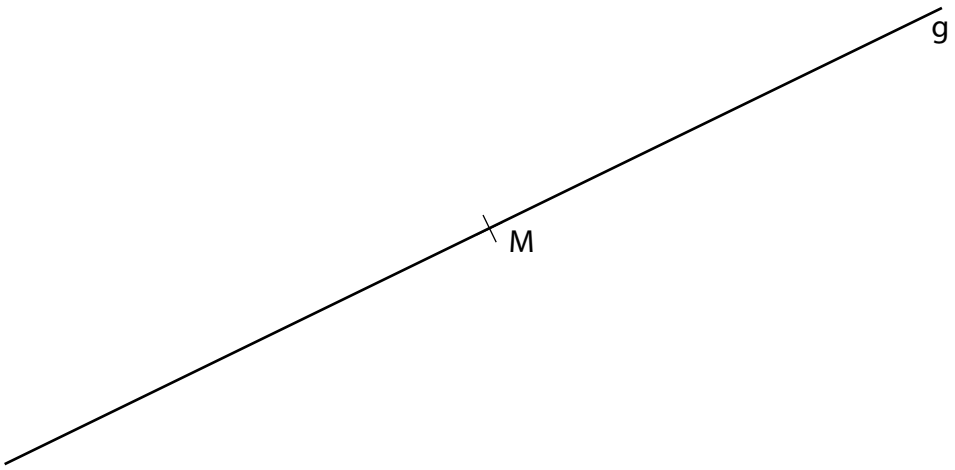

F2.8 – Schraffiere das Gebiet aller Punkte, die mindestens 4 cm von der Geraden g und nicht weiter als 6 cm vom Punkt M entfernt sind.

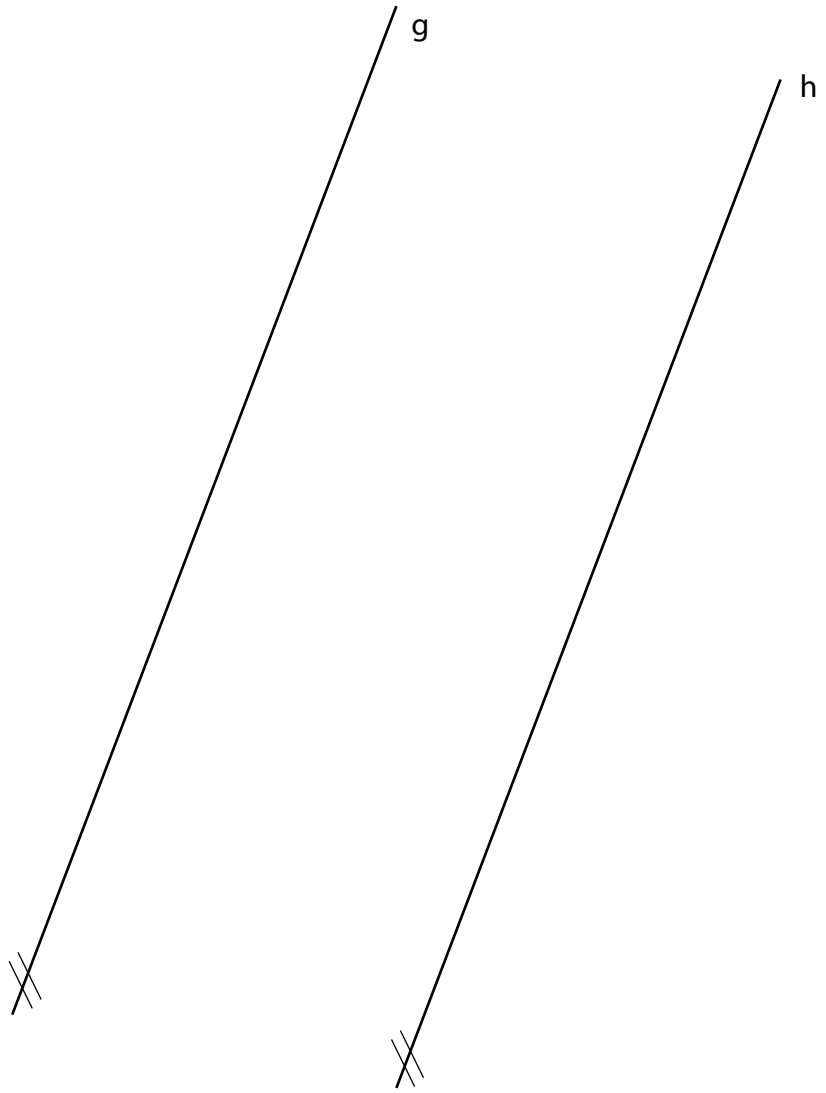

F2.9 – Zeiche die Parallele, die genau in der Mitte zwischen der Geraden g und h liegt. Die Geraden g und h sind auch parallel zueinander.

 © 2020 – Logos Lehrerteam | www.Logos-Lehrerteam.ch

Notizen

Skizzen, Fragen, Merksätze etc.

Notizen | Skizzen, Fragen, Merksätze etc.

 © 2020 – Logos Lehrerteam | www.Logos-Lehrerteam.ch

Notizen | Skizzen, Fragen, Merksätze etc.